MG
G624.56
63

小學算術應用題測驗

第三類

俞子夷著

每類二十五份

附測驗成績表及校閱用表

上海商務印書館出版

定價三角五分

說明書一冊定價五分

中華民國十五年一月再版

著作權所有不准翻印

3 1773 5807 8

南京

大石橋

中華教育改進社

分事務所執事先生收

寄

印刷品

商務印書館印行

測驗名稱(註明種類)……

中華教育改進社製 南京

學生測驗成績表

(學校保存)

商務印書館印行 上海

年級……學期……

學生號數	學生姓名	性別等級	T分數	B分數	C分數	學生號數	學生姓名	性別等級	T分數	B分數	C分數
1						13					
2						14					
3						15					
4						16					
5						17					
6						18					
7						19					
8						20					
9						21					
10						22					
11						23					
12						24					

学生號數	學生姓名	性別男女	T分數	B分數	C分數	學生號數	學生姓名	性別男女	T分數	B分數	C分數
25						43					
26						44					
27						45					
28						46					
29						47					
30						48					
31						49					
32						50					
33						51					
34						52					
35						53					
36						54					
37						55					
38						56					
39						57					
40						58					
41						59					
42						60					

測驗成績表

測驗名稱（註明種類）……

學校……年級……學期……

學校通訊處

學校性質（國立）（省立）（縣立）（公立）（私立）（教會立）

教員姓名……測驗日期……年

……月……日

注　意

本測驗成績表務請填就寄至南京大

石橋中華教育改進社事務分所藉資

編造良好標準

學生號數	性別(男或女)	年齡(滿歲算)	生月	生日	T分數	學生號數	性別(男或女)	年齡(滿歲算)	生月	生日	T分數
1						31					
2						32					
3						33					
4						34					
5						35					
6						36					
7						37					
8						38					
9						39					
10						40					
11						41					
12						42					
13						43					
14						44					
15						45					
16						46					
17						47					
18						48					
19						49					
20						50					
21						51					
22						52					
23						53					
24						54					
25						55					
26						56					
27						57					
28						58					
29						59					
30						60					

小學算術
應用題測驗
校閱用表
第三類
用完撕去

2 面

(1) 5, 5文, 5個錢.

(2) 92, 92天, 92日.

(3) 92, 92天, 92日.

(4) 28, 28個, 28銅元, 280文.

(5) 21. 21歲.

(6) 90, 90天. 90日.

(7) 13680, 13680元, $13680.

(8) 120, 120元, $120.

(9) 89, 89人.

(10) 124, 124元, $124.

(11) 135900. 135900文.

(12) 10, 10斤.

(13) 748, 748文, 748個錢.

(14) 112, 112元. $112.

4 面

(15) 1290, 1290畝.

(16) .72兩, 7錢2分.

(17) 364, 363.9…或加字.

(18) 9角, $\frac{9}{10}$元. $.9.

(19) 288, 288元. $288.

(20) 162, 198; 162人, 198人. (這題二答)

(21) 17斤3兩, 17 $\frac{3}{16}$ 斤.

(22) 163.5元, $163 5.

(23) 6斤14 4兩. 8斤1.6兩; 6.9斤, 8.1斤. (這題二答)

(24) 6年235日, 或6年240; 6$\frac{8}{9}$年, 或6$\frac{47}{52}$年.

(25) 44.8, 44.8畝.

(26) 4呎8寸, 4$\frac{2}{3}$呎.

(27) 6$\frac{1}{4}$, 6$\frac{1}{4}$升, 6.25升, 6升2合5勺.

(28) $\frac{41}{1500}$, $.0273\frac{1}{3}$, $.027\frac{1}{3}$, .027, .03; 或加畝.

(29) $3\frac{1409}{3009}$, $3.4696\frac{2}{3}$, 3.4697, 3.47; 或加畝.

(30) .31425, .3143, .314, .31; 或加畝.

(31) $298\frac{20}{79}$, 或相當的小數; 或加升

(32) $4\frac{3}{8}$, 4.375, 4.38; 或加升.

小學算術應用題測驗

俞子夷

先看這裏說明,不要把書翻開來看. 等我來說明.

先把下面空的地方塡好. 塡完的人拿了鉛筆,舉起手來. 舉手就是塡完的記號. 都懂得嗎? 此刻塡! 塡完的舉手!

我的姓名是_____我是(男或女)_____學生.

我今年_____歲,在_____月_____日生的.

我在_____學校_____年級,第_____學期(春或秋)

今天是中華民國_____年_____月_____日.

拿了鉛筆,舉手!

我要知道你們做算學題目,做得怎樣好. 翻開書來,一個一個的做. 要做得正,還要做得快. 看三十分鐘裏能做多少. 倘使要演草,就在右面空白的地方算,不要用別的紙頭. 用頂快的方法做. 不必先立式子.

答數要寫在答字右面的線上. 做好一張,就翻過去做下一張.

大家預備! 翻開書來! 起!

做正的題數_____. 同年程度(B)_____.

總成績(T)_____. 年級程度(C)_____.

努力數(F)_____.

上海商務印書館印行

(1) 25個錢買5隻桃子,一隻桃子幾個錢? 答_____.

(2) 七月31天,八月31天,九月30天. 這三個月共有幾天?答_____.

(3) 十月31天,十一月30天,十二月31天. 這三個月共有幾天? 答_____.

(4) 爸爸每天喫4個銅元點心. 一星期要喫幾個銅元點心? 答_____.

(5) 爸爸38歲,哥哥17歲. 爸爸比哥哥大幾歲? 答_____.

(6) 正月31天,二月28天,三月31天,這三個月共有幾天? 答_____.

(7) 布機一付值銀57元. 240付值幾元? 答_____.

(8) 木馬兩隻6元,浪船一隻24元,滑橋一個37元,秋千一個34元,蹺蹺板兩個19元. 這許多東西一共要幾元?答_____.

(9) 高等科有學生278人,國民科有學生189人. 高等科比國民科多幾人? 答_____.

(10) 滑橋一個46元,鐵槓一個24元,千秋一個34元,蹺蹺板一個17元,木馬一隻3元. 這許多東西一共要幾元? 答_____.

(11) 銀一元換錢1510文. 90元換幾文? 答_____.

(12) 有賣油人挑油兩簍共65斤. 賣去19斤. 後來有一匹馬跑過,帶倒一簍,潑去36斤. 此刻他有油幾斤? 答_____.

(13) 有三個小工,第一天拔草得880錢,文第二天拉大車得錢720文,第三天開溝得錢644文. 三天裏每人平均得錢多少? 答_____.

(14) 浪船一隻22元,秋千一個32元,蹺蹺板兩個19元,滑橋一個36元,木馬一隻3元. 這許多東西一共要幾元? 答_____.

翻下面一張做!

共正_____題.

在這裏演算

(15) 一個人平均種田15畝. 86個人共可種田幾畝? 答_____.

(16) 銀元16個共重11兩5錢2分. 一個重多少? 答_____.

(17) 一本書有423張,共有字153946個. 平均一張上有幾個字? 答_____.

(18) 某生買書用去 $\$\frac{2}{5}$,買筆用去 $\$\frac{3}{10}$,買橡皮練習簿用去 \$.2. 他共用幾元? 答_____.

(19) 汗衫每打定價 \$4.8,照碼六折. 實價多少? 答_____.

(20) 我們校裏的學生共有360人. 國民科學生占全數的45%,餘的多是高等生. 高等國民學生各有幾人? 答_____.

(21) 每銀一元可買乾線粉6斤14兩. 2元5角可買多少? 答_____.

(22) 某君有銀150元存在店裏,月息1.5%. 半年後應得本利共多少? 答_____.

(23) 前天廚房裏買魚和肉共15斤. 其中魚約占全數的46%,餘的多是肉. 魚肉各有幾斤? 答_____.

(24) 李君存銀,每1年120日算利一次. 算利5次,須過幾年? 答_____.

(25) 有操場一塊. 長64丈,寬42丈. 地積幾畝? 答_____.

(26) 某生跳高,第一次4呎3吋,第二次4呎9吋,第三次5呎. 他每次平均跳多高? 答_____.

(27) 地形像圖: 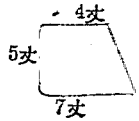

若每分地要種大豆1.5升. 這地要豆幾升? 答_____.

翻下面一張做!

共正_____題.

在這裏演算

(28) 木工場長3.8丈,闊2.6丈. 金工場長4.8丈,闊2.4丈,兩處相差幾畝?

答_____.

(29) 有操場兩處. 一處長21.5丈,闊18.2丈. 又一處長16.8丈,闊10.9丈. 兩處相差幾畝?

答_____.

(30) 有長方形田兩塊. 一塊長9.4丈,闊5.7丈. 又一塊長7.5丈,闊4.63丈. 兩田相差幾畝?

答_____.

(31) 圓桶的直徑2尺,高3尺,可以放米幾升?

答_____.

(32)

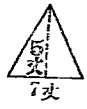

地形像圖:

若每分地要種大豆1.54升.這地要豆幾升?

答_____.

共正_____題.

小學算術應用題測驗

俞子夷

先看這裏說明,不要把書翻開來看. 等我來說明.

先把下面空的地方塡好. 塡完的人拿了鉛筆,舉起手來. 舉手就是塡完的記號. 都懂得嗎? 此刻塡! 塡完的舉手!

我的姓名是_____我是(男或女)_____學生.

我今年_____歲,在_____月_____日生的.

我在_____學校_____年級,第_____學期(春或秋)

今天是中華民國_____年_____月_____日.

拿了鉛筆,舉手!

我要知道你們做算學題目,做得怎樣好. 翻開書來,一個一個的做. 要做得正,還要做得快. 看三十分鐘裏能做多少. 倘使要演草,就在右面空白的地方算,不要用別的紙頭. 用頂快的方法做. 不必先立式子.

答數要寫在答字右面的線上. 做好一張,就翻過去做下一張.

大家預備! 翻開書來! 起!

做正的題數_____. 同年程度(B)_____.

總成績(T)_____. 年級程度(C)_____.

努力數(F)_____.

上海商務印書館印行

(1) 25個錢買5隻桃子,一隻桃子幾個錢? 答_____.

(2) 七月31天,八月31天,九月30天. 這三個月共有幾天?答_____.

(3) 十月31天,十一月30天,十二月31天. 這三個月共有幾天? 答_____.

(4) 爸爸每天喫4個銅元點心. 一星期要喫幾個銅元點心? 答_____.

(5) 爸爸38歲,哥哥17歲. 爸爸比哥哥大幾歲? 答_____.

(6) 正月31天,二月28天,三月31天,這三個月共有幾天? 答_____.

(7) 布機一付值銀57元. 240付值幾元? 答_____.

(8) 木馬兩隻6元,浪船一隻24元,滑橋一個37元,秋千一個34元,蹺蹺板兩個19元. 這許多東西一共要幾元?答_____.

(9) 高等科有學生278人,國民科有學生189人. 高等科比國民科多幾人? 答_____.

(10) 滑橋一個46元,鐵槓一個24元,千秋一個34元,蹺蹺板一個17元,木馬一隻3元. 這許多東西一共要幾元? 答_____.

(11) 銀一元換錢1510文. 90元換幾文? 答_____.

(12) 有賣油人挑油兩簍共65斤. 賣去19斤. 後來有一匹馬跑過,帶倒一簍,潑去36斤. 此刻他有油幾斤? 答_____.

(13) 有三個小工,第一天拔草得880錢,文第二天拉大車得錢720文,第三天開溝得錢644文. 三天裏每人平均得錢多少? 答_____.

(14) 浪船一隻22元,秋千一個32元,蹺蹺板兩個19元,滑橋一個36元,木馬一隻3元. 這許多東西一共要幾元? 答_____.

翻下面一張做!

共正_____題.

在這裏演算

(15) 一個人平均種田15畝. 86個人共可種田幾畝? 答_____.

(16) 銀元16個共重11兩5錢2分、一個重多少? 答_____.

(17) 一本書有423張,共有字153946個、平均一張上有幾個字? 答_____.

(18) 某生買書用去$\$\frac{2}{5}$,買筆用去$\$\frac{3}{10}$,買橡皮練習簿用去$.2. 他共用幾元? 答_____.

(19) 汗衫每打定價$4.8,照碼六折. 實價多少? 答_____.

(20) 我們校裏的學生共有360人. 國民科學生占全數的45%,餘的多是高等生. 高等國民學生各有幾人? 答_____.

(21) 每銀一元可買乾線粉6斤14兩. 2元5角可買多少? 答_____.

(22) 某君有銀150元存在店裏,月息1.5%. 半年後應得本利共多少? 答_____.

(23) 前天廚房裏買魚和肉共15斤. 其中魚約占全數的46%,餘的多是肉. 魚肉各有幾斤? 答_____.

(24) 李君存銀,每1年120日算利一次. 算利5次,須過幾年? 答_____.

(25) 有操場一塊、長64丈,寬42丈. 地積幾畝? 答_____.

(26) 某生跳高,第一次4呎3吋,第二次4呎9吋,第三次5呎. 他每次平均跳多高? 答_____.

(27) 地形像圖: 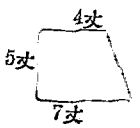

若每分地要種大豆1.5升. 這地要豆幾升? 答_____.

翻下面一張做!

共正_____題.

在這裏演算

(28) 木工場長3.8丈,闊2.6丈. 金工場長4.8丈,闊2.4丈,兩處相差幾畝? 答_____.

(29) 有操場兩處. 一處長21.5丈,闊18.2丈. 又一處長16.8丈,闊10.9丈. 兩處相差幾畝? 答_____.

(30) 有長方形田兩塊. 一塊長9.4丈,闊5.7丈. 又一塊長7.5丈,闊4.63丈. 兩田相差幾畝? 答_____.

(31) 圓桶的直徑2尺,高3尺,可以放米幾升? 答_____.

(32) 地形像圖: 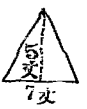

若每分地要種大豆1.54升.這地要豆幾升? 答_____.

共正_____題.

小學算術應用題測驗

俞子夷

先看這裏說明,不要把書翻開來看. 等我來說明.

先把下面空的地方塡好. 塡完的人拿了鉛筆,舉起手來. 舉手就是塡完的記號. 都懂得嗎? 此刻塡! 塡完的舉手!

我的姓名是_____我是(男或女)_____學生.

我今年_____歲,在_____月_____日生的.

我在_____學校_____年級,第_____學期(春或秋)

今天是中華民國_____年_____月_____日.

拿了鉛筆,舉手!

我要知道你們做算學題目,做得怎樣好. 翻開書來,一個一個的做. 要做得正,還要做得快. 看三十分鐘裏能做多少. 倘使要演草,就在右面空白的地方算,不要用別的紙頭. 用頂快的方法做. 不必先立式子. 答數要寫在答字右面的線上. 做好一張,就翻過去做下一張.

大家預備! 翻開書來! 起!

做正的題數_____. 同年程度(B)_____.

總成績(T)_____. 年級程度(C)_____.

努力數(F)_____.

上海商務印書館印行

(1) 25個錢買5隻桃子,一隻桃子幾個錢? 答_____.

(2) 七月31天,八月31天,九月30天. 這三個月共有幾天?答_____.

(3) 十月31天,十一月30天,十二月31天. 這三個月共有幾天? 答_____.

(4) 爸爸每天喫4個銅元點心. 一星期要喫幾個銅元點心? 答_____.

(5) 爸爸38歲,哥哥17歲. 爸爸比哥哥大幾歲? 答_____.

(6) 正月31天,二月28天,三月31天,這三個月共有幾天? 答_____.

(7) 布機一付值銀57元. 240付值幾元? 答_____.

(8) 木馬兩隻6元,浪船一隻24元,滑橋一個37元,秋千一個34元,蹺蹺板兩個19元. 這許多東西一共要幾元?答_____.

(9) 高等科有學生278人,國民科有學生189人. 高等科比國民科多幾人? 答_____.

(10) 滑橋一個46元,鐵槓一個24元,千秋一個34元,蹺蹺板一個17元,木馬一隻3元. 這許多東西一共要幾元? 答_____.

(11) 銀一元換錢1510文. 90元換幾文? 答_____.

(12) 有賣油人挑油兩簍共65斤. 賣去19斤. 後來有一匹馬跑過,帶倒一簍,潑去36斤. 此刻他有油幾斤? 答_____.

(13) 有三個小工,第一天拔草得880錢,文第二天拉大車得錢720文,第三天開溝得錢644文. 三天裏每人平均得錢多少? 答_____.

(14) 浪船一隻22元,秋千一個32元,蹺蹺板兩個19元,滑橋一個36元,木馬一隻3元. 這許多東西一共要幾元? 答_____.

翻下面一張做!

在這裏演算

(15) 一個人平均種田15畝. 86個人共可種田幾畝? 答_____.

(16) 銀元16個共重11兩5錢2分. 一個重多少? 答_____.

(17) 一本書有423張,共有字153946個. 平均一張上有幾個字? 答_____.

(18) 某生買書用去$\$\frac{2}{5}$,買筆用去$\$\frac{3}{10}$,買橡皮練習簿用去$.2. 他共用幾元? 答_____.

(19) 汗衫每打定價$4.8,照碼六折. 實價多少? 答_____.

(20) 我們校裏的學生共有360人. 國民科學生占全數的45%,餘的多是高等生. 高等國民學生各有幾人? 答_____.

(21) 每銀一元可買乾線粉6斤14兩. 2元5角可買多少? 答_____.

(22) 某君有銀150元存在店裏,月息1.5%. 半年後應得本利共多少? 答_____.

(23) 前天廚房裏買魚和肉共15斤. 其中魚約占全數的46%,餘的多是肉. 魚肉各有幾斤? 答_____.

(24) 李君存銀,每1年120日算利一次. 算利5次,須過幾年? 答_____.

(25) 有操場一塊. 長64丈,寬42丈. 地積幾畝? 答_____.

(26) 某生跳高,第一次4呎3吋,第二次4呎9吋,第三次5呎. 他每次平均跳多高? 答_____.

(27) 地形像圖: 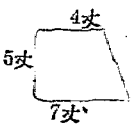

若每分地要種大豆1.5升. 這地要豆幾升? 答_____.

翻下面一張做!

共正_____題.

在這裏演算

(28) 木工場長3.8丈,闊2.6丈. 金工場長4.8丈,闊2.4丈,兩處相差幾畝? 答_____.

(29) 有操場兩處. 一處長21.5丈,闊18.2丈. 又一處長16.8丈,闊10.9丈. 兩處相差幾畝? 答_____.

(30) 有長方形田兩塊. 一塊長9.4丈,闊5.7丈. 又一塊長7.5丈,闊4.63丈. 兩田相差幾畝? 答_____.

(31) 圓桶的直徑2尺,高3尺,可以放米幾升? 答_____.

(32) 地形像圖: 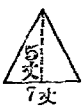

若每分地要種大豆1.54升.這地要豆幾升? 答_____.

小學算術應用題測驗

俞子夷

先看這裏說明,不要把書翻開來看. 等我來說明.

先把下面空的地方塡好. 塡完的人拿了鉛筆,舉起手來. 舉手就是塡完的記號. 都懂得嗎? 此刻塡! 塡完的舉手!

我的姓名是_____我是(男或女)_____學生.

我今年_____歲,在_____月_____日生的.

我在_____學校_____年級,第_____學期(春或秋)

今天是中華民國_____年_____月_____日.

拿了鉛筆,舉手!

我要知道你們做算學題目,做得怎樣好. 翻開書來,一個一個的做. 要做得正,還要做得快. 看三十分鐘裏能做多少. 倘使要演草,就在右面空白的地方算,不要用別的紙頭. 用頂快的方法做. 不必先立式子.

答數要寫在答字右面的線上. 做好一張,就翻過去做下一張.

大家預備! 翻開書來! 起!

做正的題數_____. 同年程度(B)_____.

總成績(T)_____. 年級程度(C)_____.

努力數(F)_____.

上海商務印書館印行

(1) 25個錢買5隻桃子,一隻桃子幾個錢? 答_____.

(2) 七月31天,八月31天,九月30天. 這三個月共有幾天? 答_____.

(3) 十月31天,十一月30天,十二月31天. 這三個月共有幾天? 答_____.

(4) 爸爸每天喫4個銅元點心. 一星期要喫幾個銅元點心? 答_____.

(5) 爸爸38歲,哥哥17歲. 爸爸比哥哥大幾歲? 答_____.

(6) 正月31天,二月28天,三月31天,這三個月共有幾天? 答_____.

(7) 布機一付値銀57元. 240付値幾元? 答_____.

(8) 木馬兩隻6元,浪船一隻24元,滑橋一個37元,秋千一個34元,蹺蹺板兩個19元. 這許多東西一共要幾元? 答_____.

(9) 高等科有學生278人,國民科有學生189人. 高等科比國民科多幾人? 答_____.

(10) 滑橋一個46元,鐵槓一個24元,千秋一個34元,蹺蹺板一個17元,木馬一隻3元. 這許多東西一共要幾元? 答_____.

(11) 銀一元換錢1510文. 90元換幾文? 答_____.

(12) 有賣油人挑油兩簍共65斤. 賣去19斤. 後來有一匹馬跑過,帶倒一簍,潑去36斤. 此刻他有油幾斤? 答_____.

(13) 有三個小工,第一天拔草得880錢,文第二天拉大車得錢720文,第三天開溝得錢644文. 三天裏每人平均得錢多少? 答_____.

(14) 浪船一隻22元,秋千一個32元,蹺蹺板兩個19元,滑橋一個36元,木馬一隻3元. 這許多東西一共要幾元? 答_____.

翻下面一張做!

共正_____題.

第三類

在這裏演算

(15) 一個人平均種田15畝. 86個人共可種田幾畝? 答_____.

(16) 銀元16個共重11兩5錢2分. 一個重多少? 答_____.

(17) 一本書有423張,共有字153946個. 平均一張上有幾個字? 答_____.

(18) 某生買書用去 $\$\frac{2}{5}$,買筆用去 $\$\frac{3}{10}$,買橡皮練習簿用去 \$.2. 他共用幾元? 答_____.

(19) 汗衫每打定價 \$4.8,照碼六折. 實價多少? 答_____.

(20) 我們校裏的學生共有360人. 國民科學生占全數的45%,餘的多是高等生. 高等國民學生各有幾人? 答_____.

(21) 每銀一元可買乾線粉6斤14兩. 2元5角可買多少? 答_____.

(22) 某君有銀150元存在店裏,月息1.5%. 半年後應得本利共多少? 答_____.

(23) 前天廚房裏買魚和肉共15斤. 其中魚約占全數的46%,餘的多是肉. 魚肉各有幾斤? 答_____.

(24) 李君存銀,每1年120日算利一次. 算利5次,須過幾年? 答_____.

(25) 有操場一塊. 長64丈,寬42丈. 地積幾畝? 答_____.

(26) 某生跳高,第一次4呎3吋,第二次4呎9吋,第三次5呎. 他每次平均跳多高? 答_____.

(27) 地形像圖: 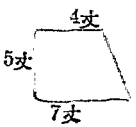

若每分地要種大豆1.5升. 這地要豆幾升? 答_____.

翻下面一張做!

共正_____題.

在這裏演算

(28) 木工場長3.8丈,闊2.6丈. 金工場長4.8丈,闊2.4丈,兩處相差幾畝? 答_____.

(29) 有操場兩處. 一處長21.5丈,闊18.2丈. 又一處長16.8丈,闊10.9丈. 兩處相差幾畝? 答_____.

(30) 有長方形田兩塊. 一塊長9.4丈,闊5.7丈. 又一塊長7.5丈,闊4.63丈. 兩田相差幾畝? 答_____.

(31) 圓桶的直徑2尺,高3尺,可以放米幾升? 答_____.

(32) 地形像圖: 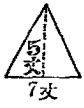

若每分地要種大豆1.54升.這地要豆幾升? 答_____.

小學算術應用題測驗

俞子夷

先看這裏說明,不要把書翻開來看. 等我來說明.

先把下面空的地方塡好. 塡完的人拿了鉛筆,舉起手來. 舉手就是塡完的記號. 都懂得嗎? 此刻塡! 塡完的舉手!

我的姓名是_____我是(男或女)_____學生.

我今年_____歲,在_____月_____日生的.

我在_____學校_____年級,第_____學期(春或秋)

今天是中華民國_____年_____月_____日.

拿了鉛筆,舉手!

我要知道你們做算學題目,做得怎樣好. 翻開書來,一個一個的做. 要做得正,還要做得快. 看三十分鐘裏能做多少. 倘使要演草,就在右面空白的地方算,不要用別的紙頭. 用頂快的方法做. 不必先立式子. 答數要寫在答字右面的線上. 做好一張,就翻過去做下一張.

大家預備! 翻開書來! 起!

做正的題數_____. 同年程度(B)_____.

總成績(T)_____. 年級程度(C)_____.

努力數(F)_____.

上海商務印書館印行

(1) 25個錢買5隻桃子,一隻桃子幾個錢? 答_____.

(2) 七月31天,八月31天,九月30天. 這三個月共有幾天? 答_____.

(3) 十月31天,十一月30天,十二月31天. 這三個月共有幾天? 答_____.

(4) 爸爸每天喫4個銅元點心. 一星期要喫幾個銅元點心? 答_____.

(5) 爸爸38歲,哥哥17歲. 爸爸比哥哥大幾歲? 答_____.

(6) 正月31天,二月28天,三月31天,這三個月共有幾天? 答_____.

(7) 布機一付值銀57元. 240付值幾元? 答_____.

(8) 木馬兩隻6元,浪船一隻24元,滑橋一個37元,秋千一個34元,蹺蹺板兩個19元. 這許多東西一共要幾元? 答_____.

(9) 高等科有學生278人,國民科有學生189人. 高等科比國民科多幾人? 答_____.

(10) 滑橋一個46元,鐵槓一個24元,千秋一個34元,蹺蹺板一個17元,木馬一隻3元. 這許多東西一共要幾元? 答_____.

(11) 銀一元換錢1510文. 90元換幾文? 答_____.

(12) 有賣油人挑油兩簍共65斤. 賣去19斤. 後來有一匹馬跑過,帶倒一簍,潑去36斤. 此刻他有油幾斤? 答_____.

(13) 有三個小工,第一天拔草得880錢,文第二天拉大車得錢720文,第三天開溝得錢644文. 三天裏每人平均得錢多少? 答_____.

(14) 浪船一隻22元,秋千一個32元,蹺蹺板兩個19元,滑橋一個36元,木馬一隻3元. 這許多東西一共要幾元? 答_____.

翻下面一張做!

在這裏演算

(15) 一個人平均種田15畝. 86個人共可種田幾畝? 答_____.

(16) 銀元16個共重11兩5錢2分. 一個重多少? 答_____.

(17) 一本書有423張,共有字153946個. 平均一張上有幾個字? 答_____.

(18) 某生買書用去$\$\frac{2}{5}$,買筆用去$\$\frac{3}{10}$,買橡皮練習簿用去$.2. 他共用幾元? 答_____.

(19) 汗衫每打定價$4.8,照碼六折. 實價多少? 答_____.

(20) 我們校裏的學生共有360人. 國民科學生占全數的45%,餘的多是高等生. 高等國民學生各有幾人? 答_____.

(21) 每銀一元可買乾線粉6斤14兩. 2元5角可買多少? 答_____.

(22) 某君有銀150元存在店裏,月息1.5%. 半年後應得本利共多少? 答_____.

(23) 前天廚房裏買魚和肉共15斤. 其中魚約占全數的46%,餘的多是肉. 魚肉各有幾斤? 答_____.

(24) 李君存銀,每1年120日算利一次. 算利5次,須過幾年? 答_____.

(25) 有操場一塊. 長64丈,寬42丈. 地積幾畝? 答_____.

(26) 某生跳高,第一次4呎3吋,第二次4呎9吋,第三次5呎. 他每次平均跳多高? 答_____.

(27) 地形像圖: 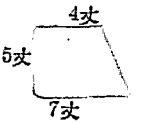

若每分地要種大豆1.5升. 這地要豆幾升? 答_____.

翻下面一張做!

共正_____題.

在這裏演算

第三類

二

5

(28) 木工場長3.8丈,闊2.6丈. 金工場長4.8丈,闊2.4丈,兩處相差幾畝? 答_____.

(29) 有操場兩處. 一處長21.5丈,闊18.2丈. 又一處長16.8丈,闊10.9丈. 兩處相差幾畝? 答_____.

(30) 有長方形田兩塊. 一塊長9.4丈,闊5.7丈. 又一塊長7.5丈,闊4.63丈. 兩田相差幾畝? 答_____

(31) 圓桶的直徑2尺,高3尺,可以放米幾升? 答_____

(32) 地形像圖: 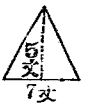

若每分地要種大豆1.54升.這地要豆幾升? 答_____

小學算術應用題測驗

俞子夷

先看這裏說明,不要把書翻開來看. 等我來說明.

先把下面空的地方塡好. 塡完的人拿了鉛筆,舉起手來. 舉手就是塡完的記號. 都懂得嗎? 此刻塡! 塡完的舉手!

我的姓名是_____我是(男或女)_____學生.

我今年_____歲,在_____月_____日生的.

我在_____學校_____年級,第_____學期(春或秋)

今天是中華民國_____年_____月_____日.

拿了鉛筆,舉手!

我要知道你們做算學題目,做得怎樣好. 翻開書來,一個一個的做. 要做得正,還要做得快. 看三十分鐘裏能做多少. 倘使要演草,就在右面空白的地方算,不要用別的紙頭. 用頂快的方法做. 不必先立式子. 答數要寫在答字右面的線上. 做好一張,就翻過去做下一張.

大家預備! 翻開書來! 起!

做正的題數_____. 同年程度(B)_____.

總成績(T)_____. 年級程度(C)_____.

努力數(F)_____.

上海商務印書館印行

(1) 25個錢買5隻桃子,一隻桃子幾個錢? 答_____.

(2) 七月31天,八月31天,九月30天. 這三個月共有幾天?答_____.

(3) 十月31天,十一月30天,十二月31天. 這三個月共有幾天? 答_____.

(4) 爸爸每天喫4個銅元點心. 一星期要喫幾個銅元點心? 答_____.

(5) 爸爸38歲,哥哥17歲. 爸爸比哥哥大幾歲? 答_____.

(6) 正月31天,二月28天,三月31天,這三個月共有幾天? 答_____.

(7) 布機一付值銀57元. 240付值幾元? 答_____.

(8) 木馬兩隻6元,浪船一隻24元,滑橋一個37元,秋千一個34元,蹺蹺板兩個19元. 這許多東西一共要幾元?答_____.

(9) 高等科有學生278人,國民科有學生189人. 高等科比國民科多幾人? 答_____.

(10) 滑橋一個46元,鐵槓一個24元,千秋一個34元,蹺蹺板一個17元,木馬一隻3元. 這許多東西一共要幾元? 答_____.

(11) 銀一元換錢1510文. 90元換幾文? 答_____.

(12) 有賣油人挑油兩簍共65斤. 賣去19斤. 後來有一匹馬跑過,帶倒一簍,潑去36斤. 此刻他有油幾斤? 答_____.

(13) 有三個小工,第一天拔草得880錢,文第二天拉大車得錢720文,第三天開溝得錢644文. 三天裏每人平均得錢多少? 答_____.

(14) 浪船一隻22元,秋千一個32元,蹺蹺板兩個19元,滑橋一個36元,木馬一隻3元. 這許多東西一共要幾元? 答_____.

翻下面一張做!

在這裏演算

(15) 一個人平均種田15畝. 86個人共可種田幾畝? 答_____.

(16) 銀元16個共重11兩5錢2分. 一個重多少? 答_____.

(17) 一本書有423張,共有字153946個. 平均一張上有幾個字? 答_____.

(18) 某生買書用去$\$\frac{2}{5}$,買筆用去$\$\frac{3}{10}$,買橡皮練習簿用去$.2. 他共用幾元? 答_____.

(19) 汗衫每打定價$4.8,照碼六折. 實價多少? 答_____.

(20) 我們校裏的學生共有360人. 國民科學生占全數的45%,餘的多是高等生. 高等國民學生各有幾人? 答_____.

(21) 每銀一元可買乾線粉6斤14兩. 2元5角可買多少? 答_____.

(22) 某君有銀150元存在店裏,月息1.5%. 半年後應得本利共多少? 答_____.

(23) 前天廚房裏買魚和肉共15斤. 其中魚約占全數的46%,餘的多是肉. 魚肉各有幾斤? 答_____.

(24) 李君存銀,每1年120日算利一次. 算利5次,須過幾年? 答_____.

(25) 有操場一塊. 長64丈,寬42丈. 地積幾畝? 答_____.

(26) 某生跳高,第一次4呎3吋,第二次4呎9吋,第三次5呎. 他每次平均跳多高? 答_____.

(27) 地形像圖: 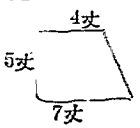

若每分地要種大豆1.5升. 這地要豆幾升? 答_____.

翻下面一張做!

共正_____題.

在這裏演算

(28) 木工場長3.8丈，闊2.6丈． 金工場長4.8丈，闊2.4丈，兩處相差幾畝？ 答＿＿＿＿＿．

(29) 有操場兩處． 一處長21.5丈，闊18.2丈． 又一處長16.8丈，闊10.9丈． 兩處相差幾畝？ 答＿＿＿＿＿．

(30) 有長方形田兩塊． 一塊長9.4丈，闊5.7丈． 又一塊長7.5丈，闊4.63丈． 兩田相差幾畝？ 答＿＿＿＿＿．

(31) 圓桶的直徑2尺，高3尺，可以放米幾升？ 答＿＿＿＿＿．

(32) 地形像圖： 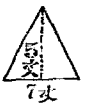

若每分地要種大豆1.54升．這地要豆幾升？ 答＿＿＿＿＿．

小學算術應用題測驗

俞子夷

先看這裏說明,不要把書翻開來看. 等我來說明.

先把下面空的地方塡好. 塡完的人拿了鉛筆,舉起手來. 舉手就是塡完的記號. 都懂得嗎? 此刻塡! 塡完的舉手!

我的姓名是_____我是(男或女)_____學生.

我今年_____歲,在_____月_____日生的.

我在_____學校_____年級,第_____學期(春或秋)

今天是中華民國_____年_____月_____日.

拿了鉛筆,舉手!

我要知道你們做算學題目,做得怎樣好. 翻開書來,一個一個的做. 要做得正,還要做得快. 看三十分鐘裏能做多少. 倘使要演草,就在右面空白的地方算,不要用別的紙頭. 用頂快的方法做. 不必先立式子. 答數要寫在答字右面的線上. 做好一張,就翻過去做下一張.

大家預備! 翻開書來! 起!

做正的題數_____. 同年程度(B)_____.

總成績(T)_____. 年級程度(C)_____.

努力數(E)_____.

上海商務印書館印行

(1) 25個錢買5隻桃子,一隻桃子幾個錢? 答_____.

(2) 七月31天,八月31天,九月30天. 這三個月共有幾天?答_____.

(3) 十月31天,十一月30天,十二月31天. 這三個月共有幾天? 答_____.

(4) 爸爸每天喫4個銅元點心. 一星期要喫幾個銅元點心? 答_____.

(5) 爸爸38歲,哥哥17歲. 爸爸比哥哥大幾歲? 答_____.

(6) 正月31天,二月28天,三月31天,這三個月共有幾天? 答_____.

(7) 布機一付值銀57元. 240付值幾元? 答_____.

(8) 木馬兩隻6元,浪船一隻24元,滑橋一個37元,秋千一個34元,蹺蹺板兩個19元. 這許多東西一共要幾元?答_____.

(9) 高等科有學生278人,國民科有學生189人. 高等科比國民科多幾人? 答_____.

(10) 滑橋一個46元,鐵槓一個24元,千秋一個34元,蹺蹺板一個17元,木馬一隻3元. 這許多東西一共要幾元? 答_____.

(11) 銀一元換錢1510文. 90元換幾文? 答_____.

(12) 有賣油人挑油兩簍共65斤. 賣去19斤. 後來有一匹馬跑過,帶倒一簍,潑去36斤. 此刻他有油幾斤? 答_____.

(13) 有三個小工,第一天拔草得880錢,文第二天拉大車得錢720文,第三天開溝得錢644文. 三天裏每人平均得錢多少? 答_____.

(14) 浪船一隻22元,秋千一個32元,蹺蹺板兩個19元,滑橋一個36元,木馬一隻3元. 這許多東西一共要幾元? 答_____.

翻下面一張做!

在這裏演算

(15) 一個人平均種田15畝. 86個人共可種田幾畝? 答_____.

(16) 銀元16個共重11兩5錢2分. 一個重多少? 答_____.

(17) 一本書有423張,共有字153946個. 平均一張上有幾個字? 答_____.

(18) 某生買書用去$\$\frac{2}{5}$,買筆用去$\$\frac{3}{10}$,買橡皮練習簿用去$.2. 他共用幾元? 答_____.

(19) 汗衫每打定價$4.8,照碼六折. 實價多少? 答_____.

(20) 我們校裏的學生共有360人. 國民科學生占全數的45%,餘的多是高等生. 高等國民學生各有幾人? 答_____.

(21) 每銀一元可買乾線粉6斤14兩. 2元5角可買多少? 答_____.

(22) 某君有銀150元存在店裏,月息1.5%. 半年後應得本利共多少? 答_____.

(23) 前天廚房裏買魚和肉共15斤. 其中魚約占全數的46%,餘的多是肉. 魚肉各有幾斤? 答_____.

(24) 李君存銀,每1年120日算利一次. 算利5次,須過幾年? 答_____.

(25) 有操場一塊. 長64丈,寬42丈. 地積幾畝? 答_____.

(26) 某生跳高,第一次4呎3吋,第二次4呎9吋,第三次5呎. 他每次平均跳多高? 答_____.

(27) 地形像圖: 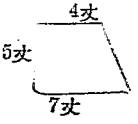

若每分地要種大豆1.5升. 這地要豆幾升? 答_____.

翻下面一張做!

在這裏演算

(28) 木工場長3.8丈,闊2.6丈. 金工場長4.8丈,闊2.4丈,兩處相差幾畝? 答_____.

(29) 有操場兩處. 一處長21.5丈,闊18.2丈. 又一處長16.8丈,闊10.9丈. 兩處相差幾畝? 答_____.

(30) 有長方形田兩塊. 一塊長9.4丈,闊5.7丈. 又一塊長7.5丈,闊4.63丈. 兩田相差幾畝? 答_____.

(31) 圓桶的直徑2尺,高3尺,可以放米幾升? 答_____.

(32) 地形像圖: 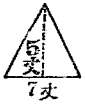

若每分地要種大豆1.54升.這地要豆幾升? 答_____.

小學算術應用題測驗

俞子夷

先看這裏說明,不要把書翻開來看. 等我來說明.

先把下面空的地方塡好. 塡完的人拿了鉛筆,舉起手來. 舉手就是塡完的記號. 都懂得嗎? 此刻塡! 塡完的舉手!

我的姓名是_____我是(男或女)_____學生.

我今年_____歲,在_____月_____日生的.

我在_____學校_____年級,第_____學期(春或秋)

今天是中華民國_____年_____月_____日.

拿了鉛筆,舉手!

我要知道你們做算學題目,做得怎樣好. 翻開書來,一個一個的做. 要做得正,還要做得快. 看三十分鐘裏能做多少. 倘使要演草,就在右面空白的地方算,不要用別的紙頭. 用頂快的方法做. 不必先立式子.

答數要寫在答字右面的線上. 做好一張,就翻過去做下一張.

大家預備! 翻開書來! 起!

做正的題數_____. 同年程度(B)_____.

總成績(T)_____. 年級程度(C)_____.

努力數(F)_____.

上海商務印書館印行

(1) 25個錢買5隻桃子,一隻桃子幾個錢? 答_____.

(2) 七月31天,八月31天,九月30天. 這三個月共有幾天?答_____.

(3) 十月31天,十一月30天,十二月31天. 這三個月共有幾天? 答_____.

(4) 爸爸每天喫4個銅元點心. 一星期要喫幾個銅元點心? 答_____.

(5) 爸爸38歲,哥哥17歲. 爸爸比哥哥大幾歲? 答_____.

(6) 正月31天,二月28天,三月31天,這三個月共有幾天? 答_____.

(7) 布機一付値銀57元. 240付値幾元? 答_____.

(8) 木馬兩隻6元,浪船一隻24元,滑橋一個37元,秋千一個34元,蹺蹺板兩個19元. 這許多東西一共要幾元?答_____.

(9) 高等科有學生278人,國民科有學生189人. 高等科比國民科多幾人? 答_____.

(10) 滑橋一個46元,鐵槓一個24元,千秋一個34元,蹺蹺板一個17元,木馬一隻3元. 這許多東西一共要幾元? 答_____.

(11) 銀一元換錢1510文. 90元換幾文? 答_____.

(12) 有賣油人挑油兩簍共65斤. 賣去19斤. 後來有一匹馬跑過,帶倒一簍,潑去36斤. 此刻他有油幾斤? 答_____.

(13) 有三個小工,第一天拔草得880錢,文第二天拉大車得錢720文,第三天開溝得錢644文. 三天裏每人平均得錢多少? 答_____.

(14) 浪船一隻22元,秋千一個32元,蹺蹺板兩個19元,滑橋一個36元,木馬一隻3元. 這許多東西一共要幾元? 答_____.

翻下面一張做!

共正_____題.

在這裏演算

(15) 一個人平均種田15畝. 86個人共可種田幾畝? 答_____.

(16) 銀元16個共重11兩5錢2分. 一個重多少? 答_____.

(17) 一本書有423張,共有字153946個. 平均一張上有幾個字? 答_____.

(18) 某生買書用去$\$\frac{2}{5}$,買筆用去$\$\frac{3}{10}$,買橡皮練習簿用去$.2. 他共用幾元? 答_____.

(19) 汗衫每打定價$4.8,照碼六折. 實價多少? 答_____.

(20) 我們校裏的學生共有360人. 國民科學生占全數的45%,餘的多是高等生. 高等國民學生各有幾人? 答_____.

(21) 每銀一元可買乾線粉6斤14兩. 2元5角可買多少? 答_____.

(22) 某君有銀150元存在店裏,月息1.5%. 半年後應得本利共多少? 答_____.

(23) 前天廚房裏買魚和肉共15斤. 其中魚約占全數的46%,餘的多是肉. 魚肉各有幾斤? 答_____.

(24) 李君存銀,每1年120日算利一次. 算利5次,須過幾年? 答_____.

(25) 有操場一塊. 長64丈,寬42丈. 地積幾畝? 答_____.

(26) 某生跳高,第一次4呎3吋,第二次4呎9吋,第三次5呎. 他每次平均跳多高? 答_____.

(27) 地形像圖: 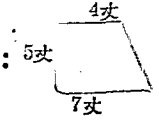

若每分地要種大豆1.5升. 這地要豆幾升? 答_____.

翻下面一張做!

共正_____題.

(28) 木工場長3.8丈,闊2.6丈. 金工場長4.8丈,闊2.4丈,兩處相差幾畝? 答_____.

(29) 有操場兩處. 一處長21.5丈,闊18.2丈. 又一處長16.8丈,闊10.9丈. 兩處相差幾畝? 答_____.

(30) 有長方形田兩塊. 一塊長9.4丈,闊5.7丈. 又一塊長7.5丈,闊4.63丈. 兩田相差幾畝? 答_____.

(31) 圓桶的直徑2尺,高3尺,可以放米幾升? 答_____.

(32) 地形像圖: 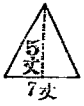

若每分地要種大豆1.54升.這地要豆幾升? 答_____.

小學算術應用題測驗

俞子夷

先看這裏說明,不要把書翻開來看. 等我來說明.

先把下面空的地方塡好. 塡完的人拿了鉛筆,舉起手來. 舉手就是塡完的記號. 都懂得嗎? 此刻塡! 塡完的舉手!

我的姓名是_____我是(男或女)_____學生.

我今年_____歲,在_____月_____日生的.

我在_____學校_____年級,第_____學期(春或秋)

今天是中華民國_____年_____月_____日.

拿了鉛筆,舉手!

我要知道你們做算學題目,做得怎樣好. 翻開書來,一個一個的做. 要做得正,還要做得快. 看三十分鐘裏能做多少. 倘使要演草,就在右面空白的地方算,不要用別的紙頭. 用頂快的方法做. 不必先立式子.

答數要寫在答字右面的線上. 做好一張,就翻過去做下一張.

大家預備! 翻開書來! 起!

做正的題數_____. 同年程度(B)_____.

總成績(T)_____. 年級程度(C)_____.

努力數(F)_____.

上海商務印書館印行

(1) 25個錢買5隻桃子,一隻桃子幾個錢? 答_____.

(2) 七月31天,八月31天,九月30天. 這三個月共有幾天?答_____.

(3) 十月31天,十一月30天,十二月31天. 這三個月共有幾天? 答_____.

(4) 爸爸每天喫4個銅元點心. 一星期要喫幾個銅元點心? 答_____.

(5) 爸爸38歲,哥哥17歲. 爸爸比哥哥大幾歲? 答_____.

(6) 正月31天,二月28天,三月31天,這三個月共有幾天? 答_____.

(7) 布機一付值銀57元. 240付值幾元? 答_____.

(8) 木馬兩隻6元,浪船一隻24元,滑橋一個37元,秋千一個34元,蹺蹺板兩個19元. 這許多東西一共要幾元?答_____.

(9) 高等科有學生278人,國民科有學生189人. 高等科比國民科多幾人? 答_____.

(10) 滑橋一個46元,鐵槓一個24元,千秋一個34元,蹺蹺板一個17元,木馬一隻3元. 這許多東西一共要幾元? 答_____.

(11) 銀一元換錢1510文. 90元換幾文? 答_____.

(12) 有賣油人挑油兩簍共65斤. 賣去19斤. 後來有一匹馬跑過,帶倒一簍,潑去36斤. 此刻他有油幾斤? 答_____.

(13) 有三個小工,第一天拔草得880錢,文第二天拉大車得錢720文,第三天開溝得錢644文. 三天裏每人平均得錢多少? 答_____.

(14) 浪船一隻22元,秋千一個32元,蹺蹺板兩個19元,滑橋一個36元,木馬一隻3元. 這許多東西一共要幾元? 答_____.

翻下面一張做!

在這裏演算

(15) 一個人平均種田15畝. 86個人共可種田幾畝? 答_____.

(16) 銀元16個共重11兩5錢2分. 一個重多少? 答_____.

(17) 一本書有423張,共有字153946個. 平均一張上有幾個字? 答_____.

(18) 某生買書用去$\$\frac{2}{5}$,買筆用去$\$\frac{3}{10}$,買橡皮練習簿用去$.2. 他共用幾元? 答_____.

(19) 汗衫每打定價$4.8,照碼六折. 實價多少? 答_____.

(20) 我們校裏的學生共有360人. 國民科學生占全數的45%,餘的多是高等生. 高等國民學生各有幾人? 答_____.

(21) 每銀一元可買乾線粉6斤14兩. 2元5角可買多少? 答_____.

(22) 某君有銀150元存在店裏,月息1.5%. 半年後應得本利共多少? 答_____.

(23) 前天廚房裏買魚和肉共15斤. 其中魚約占全數的46%,餘的多是肉. 魚肉各有幾斤? 答_____.

(24) 李君存銀,每1年120日算利一次. 算利5次,須過幾年? 答_____.

(25) 有操場一塊. 長64丈,寬42丈. 地積幾畝? 答_____.

(26) 某生跳高,第一次4呎3吋,第二次4呎9吋,第三次5呎. 他每次平均跳多高? 答_____.

(27) 地形像圖: 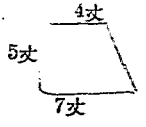

若每分地要種大豆1.5升. 這地要豆幾升? 答_____.

翻下面一張做!

在這裏演算

第三類

(28) 木工場長3.8丈,闊2.6丈. 金工場長4.8丈,闊2.4丈,兩處相差幾畝?

答_____.

(29) 有操場兩處. 一處長21.5丈,闊18.2丈. 又一處長16.8丈,闊10.9丈. 兩處相差幾畝?

答_____.

(30) 有長方形田兩塊. 一塊長9.4丈,闊5.7丈. 又一塊長7.5丈,闊4.63丈. 兩田相差幾畝?

答_____.

(31) 圓桶的直徑2尺,高3尺,可以放米幾升?

答_____.

(32)

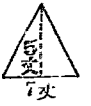

地形像圖:

若每分地要種大豆1.54升.這地要豆幾升?

答_____.

小學算術應用題測驗

俞子夷

先看這裏說明,不要把書翻開來看. 等我來說明.

先把下面空的地方塡好. 塡完的人拿了鉛筆,舉起手來. 舉手就是塡完的記號. 都懂得嗎? 此刻塡! 塡完的舉手!

我的姓名是_____我是(男或女)_____學生.

我今年_____歲,在_____月_____日生的.

我在_____學校_____年級,第_____學期(春或秋)

今天是中華民國_____年_____月_____日.

拿了鉛筆,舉手!

我要知道你們做算學題目,做得怎樣好. 翻開書來,一個一個的做. 要做得正,還要做得快. 看三十分鐘裏能做多少. 倘使要演草,就在右面空白的地方算,不要用別的紙頭. 用頂快的方法做. 不必先立式子. 答數要寫在答字右面的線上. 做好一張,就翻過去做下一張.

大家預備! 翻開書來! 起!

做正的題數_____. 同年程度(B)_____.

總成績(T)_____. 年級程度(C)_____.

努力數(F)_____.

上海商務印書館印行

(1) 25個錢買5隻桃子,一隻桃子幾個錢? 答_____.

(2) 七月31天,八月31天,九月30天. 這三個月共有幾天?答_____.

(3) 十月31天,十一月30天,十二月31天. 這三個月共有幾天? 答_____.

(4) 爸爸每天喫4個銅元點心. 一星期要喫幾個銅元點心? 答_____.

(5) 爸爸38歲,哥哥17歲. 爸爸比哥哥大幾歲? 答_____.

(6) 正月31天,二月28天,三月31天,這三個月共有幾天? 答_____.

(7) 布機一付值銀57元. 240付值幾元? 答_____.

(8) 木馬兩隻6元,浪船一隻24元,滑橋一個37元,秋千一個34元,蹺蹺板兩個19元. 這許多東西一共要幾元?答_____.

(9) 高等科有學生278人,國民科有學生189人. 高等科比國民科多幾人? 答_____.

(10) 滑橋一個46元,鐵槓一個24元,千秋一個34元,蹺蹺板一個17元,木馬一隻3元. 這許多東西一共要幾元? 答_____.

(11) 銀一元換錢1510文. 90元換幾文? 答_____.

(12) 有賣油人挑油兩簍共65斤. 賣去19斤. 後來有一匹馬跑過,帶倒一簍,潑去36斤. 此刻他有油幾斤? 答_____.

(13) 有三個小工,第一天拔草得880錢,文第二天拉大車得錢720文,第三天開溝得錢644文. 三天裏每人平均得錢多少? 答_____.

(14) 浪船一隻22元,秋千一個32元,蹺蹺板兩個19元,滑橋一個36元,木馬一隻3元. 這許多東西一共要幾元? 答_____.

翻下面一張做!

共正_____題.

在這裏演算

(15) 一個人平均種田15畝. 86個人共可種田幾畝? 答_____.

(16) 銀元16個共重11兩5錢2分. 一個重多少? 答_____.

(17) 一本書有423張,共有字153946個. 平均一張上有幾個字? 答_____.

(18) 某生買書用去 $\$\frac{2}{5}$,買筆用去 $\$\frac{3}{10}$,買橡皮練習簿用去 \$.2. 他共用幾元? 答_____.

(19) 汗衫每打定價 \$4.8,照碼六折. 實價多少? 答_____.

(20) 我們校裏的學生共有360人. 國民科學生占全數的45%,餘的多是高等生. 高等國民學生各有幾人? 答_____.

(21) 每銀一元可買乾線粉6斤14兩. 2元5角可買多少? 答_____.

(22) 某君有銀150元存在店裏,月息1.5%. 半年後應得本利共多少? 答_____.

(23) 前天廚房裏買魚和肉共15斤. 其中魚約占全數的46%,餘的多是肉. 魚肉各有幾斤? 答_____.

(24) 李君存銀,每1年120日算利一次. 算利5次,須過幾年? 答_____.

(25) 有操場一塊. 長64丈,寬42丈. 地積幾畝? 答_____.

(26) 某生跳高,第一次4呎3吋,第二次4呎9吋,第三次5呎. 他每次平均跳多高? 答_____.

(27) 地形像圖: 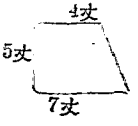

若每分地要種大豆1.5升. 這地要豆幾升? 答_____.

翻下面一張做!

在這裏演算

(28) 木工場長3.8丈,闊2.6丈. 金工場長4.8丈,闊2.4丈,兩處相差幾畝? 答_____.

(29) 有操場兩處. 一處長21.5丈,闊18.2丈. 又一處長16.8丈,闊10.9丈. 兩處相差幾畝? 答_____.

(30) 有長方形田兩塊. 一塊長9.4丈,闊5.7丈. 又一塊長7.5丈,闊4.63丈. 兩田相差幾畝? 答_____.

(31) 圓桶的直徑2尺,高3尺,可以放米幾升? 答_____.

(32) 地形像圖: 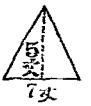

若每分地要種大豆1.54升.這地要豆幾升? 答_____.

小學算術應用題測驗

俞子夷

先看這裏說明,不要把書翻開來看. 等我來說明.

先把下面空的地方塡好. 塡完的人拿了鉛筆,舉起手來. 舉手就是塡完的記號. 都懂得嗎? 此刻塡! 塡完的舉手!

我的姓名是_____我是(男或女)_____學生.

我今年_____歲,在_____月_____日生的.

我在_____學校_____年級,第_____學期(春或秋)

今天是中華民國_____年_____月_____日.

拿了鉛筆,舉手!

我要知道你們做算學題目,做得怎樣好. 翻開書來,一個一個的做. 要做得正,還要做得快. 看三十分鐘裏能做多少. 倘使要演草,就在右面空白的地方算,不要用別的紙頭. 用頂快的方法做. 不必先立式子. 答數要寫在答字右面的線上. 做好一張,就翻過去做下一張.

大家預備! 翻開書來! 起!

做正的題數_____. 同年程度(B)_____.

總成績(T)_____. 年級程度(C)_____.

努力數(F)_____.

上海商務印書館印行

(1) 25個錢買5隻桃子,一隻桃子幾個錢? 答_____.

(2) 七月31天,八月31天,九月30天. 這三個月共有幾天?答_____.

(3) 十月31天,十一月30天,十二月31天. 這三個月共有幾天? 答_____.

(4) 爸爸每天喫4個銅元點心. 一星期要喫幾個銅元點心? 答_____.

(5) 爸爸38歲,哥哥17歲. 爸爸比哥哥大幾歲? 答_____.

(6) 正月31天,二月28天,三月31天,這三個月共有幾天? 答_____.

(7) 布機一付值銀57元. 240付值幾元? 答_____.

(8) 木馬兩隻6元,浪船一隻24元,滑橋一個37元,秋千一個34元,蹺蹺板兩個19元. 這許多東西一共要幾元?答_____.

(9) 高等科有學生278人,國民科有學生189人. 高等科比國民科多幾人? 答_____.

(10) 滑橋一個46元,鐵槓一個24元,千秋一個34元,蹺蹺板一個17元,木馬一隻3元. 這許多東西一共要幾元? 答_____.

(11) 銀一元換錢1510文. 90元換幾文? 答_____.

(12) 有賣油人挑油兩簍共65斤. 賣去19斤. 後來有一匹馬跑過,帶倒一簍,潑去36斤. 此刻他有油幾斤? 答_____.

(13) 有三個小工,第一天拔草得880錢,文第二天拉大車得錢720文,第三天開溝得錢644文. 三天裏每人平均得錢多少? 答_____.

(14) 浪船一隻22元,秋千一個32元,蹺蹺板兩個19元,滑橋一個36元,木馬一隻3元. 這許多東西一共要幾元? 答_____.

翻下面一張做!

共正_____題.

在這裏演算

(15) 一個人平均種田15畝. 86個人共可種田幾畝? 答_____.

(16) 銀元16個共重11兩5錢2分. 一個重多少? 答_____.

(17) 一本書有423張,共有字153946個. 平均一張上有幾個字? 答_____.

(18) 某生買書用去$\$\frac{2}{5}$,買筆用去$\$\frac{3}{10}$,買橡皮練習簿用去$.2. 他共用幾元? 答_____.

(19) 汗衫每打定價$4.8,照碼六折. 實價多少? 答_____.

(20) 我們校裏的學生共有360人. 國民科學生占全數的45%,餘的多是高等生. 高等國民學生各有幾人? 答_____.

(21) 每銀一元可買乾線粉6斤14兩. 2元5角可買多少? 答_____.

(22) 某君有銀150元存在店裏,月息1.5%. 半年後應得本利共多少? 答_____.

(23) 前天廚房裏買魚和肉共15斤. 其中魚約占全數的46%,餘的多是肉. 魚肉各有幾斤? 答_____.

(24) 李君存銀,每1年120日算利一次. 算利5次,須過幾年? 答_____.

(25) 有操場一塊. 長64丈,寬42丈. 地積幾畝? 答_____.

(26) 某生跳高,第一次4呎3吋,第二次4呎9吋,第三次5呎. 他每次平均跳多高? 答_____.

(27) 地形像圖: 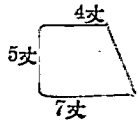

若每分地要種大豆1.5升. 這地要豆幾升? 答_____.

翻下面一張做!

共正_____題.

在這裏演算

(28) 木工場長3.8丈,闊2.6丈. 金工場長4.8丈,闊2.4丈,兩處相差幾畝? 答_____。

(29) 有操場兩處. 一處長21.5丈,闊18.2丈. 又一處長16.8丈,闊10.9丈. 兩處相差幾畝? 答_____。

(30) 有長方形田兩塊. 一塊長9.4丈,闊5.7丈. 又一塊長7.5丈,闊4.63丈. 兩田相差幾畝? 答_____。

(31) 圓桶的直徑2尺,高3尺,可以放米幾升? 答_____。

(32) 地形像圖: 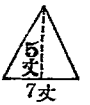

若每分地要種大豆1.54升.這地要豆幾升? 答_____。

小學算術應用題測驗

俞子夷

先看這裏說明,不要把書翻開來看. 等我來說明.

先把下面空的地方塡好. 塡完的人拿了鉛筆,舉起手來. 舉手就是塡完的記號. 都懂得嗎? 此刻塡! 塡完的舉手!

我的姓名是_____我是(男或女)_____學生.

我今年_____歲,在_____月_____日生的.

我在_____學校_____年級,第_____學期(春或秋)

今天是中華民國_____年_____月_____日.

拿了鉛筆,舉手!

我要知道你們做算學題目,做得怎樣好. 翻開書來,一個一個的做. 要做得正,還要做得快. 看三十分鐘裏能做多少. 倘使要演草,就在右面空白的地方算,不要用別的紙頭. 用頂快的方法做. 不必先立式子. 答數要寫在答字右面的線上. 做好一張,就翻過去做下一張.

大家預備! 翻開書來! 起!

做正的題數_____. 同年程度(B)_____.

總成績(T)_____. 年級程度(C)_____.

努力數(F)_____.

上海商務印書館印行

(1) 25個錢買5隻桃子,一隻桃子幾個錢? 答_____.

(2) 七月31天,八月31天,九月30天. 這三個月共有幾天?答_____.

(3) 十月31天,十一月30天,十二月31天. 這三個月共有幾天? 答_____.

(4) 爸爸每天喫4個銅元點心. 一星期要喫幾個銅元點心? 答_____.

(5) 爸爸38歲,哥哥17歲. 爸爸比哥哥大幾歲? 答_____.

(6) 正月31天,二月28天,三月31天,這三個月共有幾天? 答_____.

(7) 布機一付值銀57元. 240付值幾元? 答_____.

(8) 木馬兩隻6元,浪船一隻24元,滑橋一個37元,秋千一個34元,蹺蹺板兩個19元. 這許多東西一共要幾元?答_____.

(9) 高等科有學生278人,國民科有學生189人. 高等科比國民科多幾人? 答_____.

(10) 滑橋一個46元,鐵槓一個24元,千秋一個34元,蹺蹺板一個17元,木馬一隻3元. 這許多東西一共要幾元? 答_____.

(11) 銀一元換錢1510文. 90元換幾文? 答_____.

(12) 有賣油人挑油兩簍共65斤. 賣去19斤. 後來有一匹馬跑過,帶倒一簍,潑去36斤. 此刻他有油幾斤? 答_____.

(13) 有三個小工,第一天拔草得880錢,文第二天拉大車得錢720文,第三天開溝得錢644文. 三天裏每人平均得錢多少? 答_____.

(14) 浪船一隻22元,秋千一個32元,蹺蹺板兩個19元,滑橋一個36元,木馬一隻3元. 這許多東西一共要幾元? 答_____.

翻下面一張做!

在這裏演算

(15) 一個人平均種田15畝. 86個人共可種田幾畝? 答_____.

(16) 銀元16個共重11兩5錢2分. 一個重多少? 答_____.

(17) 一本書有423張,共有字153946個. 平均一張上有幾個字? 答_____.

(18) 某生買書用去$\$\frac{2}{5}$,買筆用去$\$\frac{3}{10}$,買橡皮練習簿用去$.2. 他共用幾元? 答_____.

(19) 汗衫每打定價$4.8,照碼六折. 實價多少? 答_____.

(20) 我們校裏的學生共有360人. 國民科學生占全數的45%,餘的多是高等生. 高等國民學生各有幾人? 答_____.

(21) 每銀一元可買乾線粉6斤14兩. 2元5角可買多少? 答_____.

(22) 某君有銀150元存在店裏,月息1.5%. 半年後應得本利共多少? 答_____.

(23) 前天廚房裏買魚和肉共15斤. 其中魚約占全數的46%,餘的多是肉. 魚肉各有幾斤? 答_____.

(24) 李君存銀,每1年120日算利一次. 算利5次,須過幾年? 答_____.

(25) 有操場一塊. 長64丈,寬42丈. 地積幾畝? 答_____.

(26) 某生跳高,第一次4呎3吋,第二次4呎9吋,第三次5呎. 他每次平均跳多高? 答_____.

(27) 地形像圖: 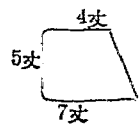

若每分地要種大豆1.5升. 這地要豆幾升? 答_____.

翻下面一張做!

共正_____題.

在這裏演算

(28) 木工場長3.8丈,闊2.6丈. 金工場長4.8丈,闊2.4丈,兩處相差幾畝? 答_____.

(29) 有操場兩處. 一處長21.5丈,闊18.2丈. 又一處長16.8丈,闊10.9丈. 兩處相差幾畝? 答_____.

(30) 有長方形田兩塊. 一塊長9.4丈,闊5.7丈. 又一塊長7.5丈,闊4.63丈. 兩田相差幾畝? 答_____.

(31) 圓桶的直徑2尺,高3尺,可以放米幾升? 答_____.

(32) 地形像圖: 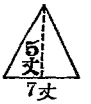

若每分地要種大豆1.54升.這地要豆幾升? 答_____.

小學算術應用題測驗

俞子夷

先看這裏說明,不要把書翻開來看. 等我來說明.

先把下面空的地方塡好. 塡完的人拿了鉛筆,舉起手來. 舉手就是塡完的記號. 都懂得嗎? 此刻塡! 塡完的舉手!

我的姓名是_____我是(男或女)_____學生.

我今年_____歲,在_____月_____日生的.

我在_____學校_____年級,第_____學期(春或秋)

今天是中華民國_____年_____月_____日.

拿了鉛筆,舉手!

我要知道你們做算學題目,做得怎樣好. 翻開書來,一個一個的做. 要做得正,還要做得快. 看三十分鐘裏能做多少. 倘使要演草,就在右面空白的地方算,不要用別的紙頭. 用頂快的方法做. 不必先立式子. 答數要寫在答字右面的線上. 做好一張,就翻過去做下一張.

大家預備! 翻開書來! 起!

做正的題數_____. 同年程度(B)_____.

總成績(T)_____. 年級程度(C)_____.

努力數(F)_____.

上海商務印書館印行

(1) 25個錢買5隻桃子,一隻桃子幾個錢? 答_____.

(2) 七月31天,八月31天,九月30天. 這三個月共有幾天?答_____.

(3) 十月31天,十一月30天,十二月31天. 這三個月共有幾天? 答_____.

(4) 爸爸每天喫4個銅元點心. 一星期要喫幾個銅元點心? 答_____.

(5) 爸爸38歲,哥哥17歲. 爸爸比哥哥大幾歲? 答_____.

(6) 正月31天,二月28天,三月31天,這三個月共有幾天? 答_____.

(7) 布機一付値銀57元. 240付値幾元? 答_____.

(8) 木馬兩隻6元,浪船一隻24元,滑橋一個37元,秋千一個34元,蹺蹺板兩個19元. 這許多東西一共要幾元?答_____.

(9) 高等科有學生278人,國民科有學生189人. 高等科比國民科多幾人? 答_____.

(10) 滑橋一個46元,鐵槓一個24元,千秋一個34元,蹺蹺板一個17元,木馬一隻3元. 這許多東西一共要幾元? 答_____.

(11) 銀一元換錢1510文、90元換幾文? 答_____.

(12) 有賣油人挑油兩簍共65斤. 賣去19斤. 後來有一匹馬跑過,帶倒一簍,潑去36斤. 此刻他有油幾斤? 答_____.

(13) 有三個小工,第一天拔草得880錢,文第二天拉大車得錢720文,第三天開溝得錢644文. 三天裏每人平均得錢多少? 答_____.

(14) 浪船一隻22元,秋千一個32元,蹺蹺板兩個19元,滑橋一個36元,木馬一隻3元. 這許多東西一共要幾元? 答_____.

翻下面一張做!

在這裏演算

(15) 一個人平均種田15畝. 86個人共可種田幾畝? 答_____.

(16) 銀元16個共重11兩5錢2分. 一個重多少? 答_____.

(17) 一本書有423張,共有字153946個. 平均一張上有幾個字? 答_____.

(18) 某生買書用去$\$\frac{2}{5}$,買筆用去$\$\frac{3}{10}$,買橡皮練習簿用去$.2. 他共用幾元? 答_____.

(19) 汗衫每打定價$4.8,照碼六折. 實價多少? 答_____.

(20) 我們校裏的學生共有360人. 國民科學生占全數的45%,餘的多是高等生. 高等國民學生各有幾人? 答_____.

(21) 每銀一元可買乾線粉6斤14兩. 2元5角可買多少? 答_____.

(22) 某君有銀150元存在店裏,月息1.5%. 半年後應得本利共多少? 答_____.

(23) 前天廚房裏買魚和肉共15斤. 其中魚約占全數的46%,餘的多是肉. 魚肉各有幾斤? 答_____.

(24) 李君存銀,每1年120日算利一次. 算利5次,須過幾年? 答_____.

(25) 有操場一塊. 長64丈,寬42丈. 地積幾畝? 答_____.

(26) 某生跳高,第一次4呎3吋,第二次4呎9吋,第三次5呎. 他每次平均跳多高? 答_____.

(27) 地形像圖: 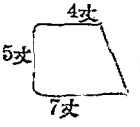

若每分地要種大豆1.5升. 這地要豆幾升? 答_____.

翻下面一張做!

共正_____題.

在這裏演算

第三幕

(28) 木工場長3.8丈,闊2.6丈. 金工場長4.8丈,闊2.4丈,兩處相差幾畝?

答_____.

(29) 有操場兩處. 一處長21.5丈,闊18.2丈. 又一處長16.8丈,闊10.9丈. 兩處相差幾畝?

答_____.

(30) 有長方形田兩塊. 一塊長9.4丈,闊5.7丈. 又一塊長7.5丈,闊4.63丈. 兩田相差幾畝?

答_____.

(31) 圓桶的直徑2尺,高3尺,可以放米幾升?

答_____.

(32)

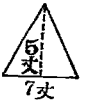

地形像圖:

若每分地要種大豆1.54升.這地要豆幾升?

答_____.

共正_____題.

小學算術應用題測驗

俞子夷

先看這裏說明,不要把書翻開來看. 等我來說明.

先把下面空的地方塡好. 塡完的人拿了鉛筆,舉起手來. 舉手就是塡完的記號. 都懂得嗎? 此刻塡! 塡完的舉手!

我的姓名是_____我是(男或女)_____學生.

我今年_____歲,在_____月_____日生的.

我在_____學校_____年級,第_____學期(春或秋)

今天是中華民國_____年_____月_____日.

拿了鉛筆,舉手!

我要知道你們做算學題目,做得怎樣好. 翻開書來,一個一個的做. 要做得正,還要做得快. 看三十分鐘裏能做多少. 倘使要演草,就在右面空白的地方算,不要用別的紙頭. 用頂快的方法做. 不必先立式子. 答數要寫在答字右面的線上. 做好一張,就翻過去做下一張.

大家預備! 翻開書來! 起!

做正的題數_____. 同年程度(B)_____.

總成績(T)_____. 年級程度(C)_____.

努力數(F)_____.

上海商務印書館印行

(1) 25個錢買5隻桃子,一隻桃子幾個錢? 答_____.

(2) 七月31天,八月31天,九月30天. 這三個月共有幾天? 答_____.

(3) 十月31天,十一月30天,十二月31天. 這三個月共有幾天? 答_____.

(4) 爸爸每天喫4個銅元點心. 一星期要喫幾個銅元點心? 答_____.

(5) 爸爸38歲,哥哥17歲. 爸爸比哥哥大幾歲? 答_____.

(6) 正月31天,二月28天,三月31天,這三個月共有幾天? 答_____.

(7) 布機一付值銀57元. 240付值幾元? 答_____.

(8) 木馬兩隻6元,浪船一隻24元,滑橋一個37元,秋千一個34元,蹺蹺板兩個19元. 這許多東西一共要幾元? 答_____.

(9) 高等科有學生278人,國民科有學生189人. 高等科比國民科多幾人? 答_____.

(10) 滑橋一個46元,鐵槓一個24元,千秋一個34元,蹺蹺板一個17元,木馬一隻3元. 這許多東西一共要幾元? 答_____.

(11) 銀一元換錢1510文、90元換幾文? 答_____.

(12) 有賣油人挑油兩簍共65斤、賣去19斤、後來有一匹馬跑過,帶倒一簍,潑去36斤、此刻他有油幾斤? 答_____.

(13) 有三個小工,第一天拔草得880錢,文第二天拉大車得錢720文,第三天開溝得錢644文. 三天裏每人平均得錢多少? 答_____.

(14) 浪船一隻22元,秋千一個32元,蹺蹺板兩個19元,滑橋一個36元,木馬一隻3元. 這許多東西一共要幾元? 答_____.

翻下面一張做!

在這裏演算

(15) 一個人平均種田15畝. 86個人共可種田幾畝? 答_____.

(16) 銀元16個共重11兩5錢2分. 一個重多少? 答_____.

(17) 一本書有423張,共有字153946個. 平均一張上有幾個字? 答_____.

(18) 某生買書用去$\$\frac{2}{5}$,買筆用去$\$\frac{3}{10}$,買橡皮練習簿用去$.2. 他共用幾元? 答_____.

(19) 汗衫每打定價$4.8,照碼六折. 實價多少? 答_____.

(20) 我們校裏的學生共有360人. 國民科學生占全數的45%,餘的多是高等生. 高等國民學生各有幾人? 答_____.

(21) 每銀一元可買乾線粉6斤14兩. 2元5角可買多少? 答_____.

(22) 某君有銀150元存在店裏,月息1.5%. 半年後應得本利共多少? 答_____.

(23) 前天廚房裏買魚和肉共15斤. 其中魚約占全數的46%,餘的多是肉. 魚肉各有幾斤? 答_____.

(24) 李君存銀,每1年120日算利一次. 算利5次,須過幾年? 答_____.

(25) 有操場一塊. 長64丈,寬42丈. 地積幾畝? 答_____.

(26) 某生跳高,第一次4呎3吋,第二次4呎9吋,第三次5呎. 他每次平均跳多高? 答_____.

(27) 地形像圖: 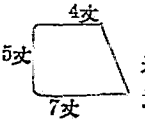

若每分地要種大豆1.5升. 這地要豆幾升? 答_____.

翻下面一張做!

共正_____題.

在這裏演算

(28) 木工場長3.8丈,闊2.6丈. 金工場長4.8丈,闊2.4丈,兩處相差幾畝? 答_____.

(29) 有操場兩處. 一處長21.5丈,闊18.2丈. 又一處長16.8丈,闊10.9丈. 兩處相差幾畝? 答_____.

(30) 有長方形田兩塊. 一塊長9.4丈,闊5.7丈. 又一塊長7.5丈,闊4.63丈. 兩田相差幾畝? 答_____.

(31) 圓桶的直徑2尺,高3尺,可以放米幾升? 答_____.

(32) 地形像圖: 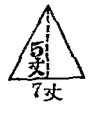

若每分地要種大豆1.54升.這地要豆幾升? 答_____.

共正_____題.

小學算術應用題測驗

俞子夷

先看這裏說明,不要把書翻開來看. 等我來說明.

先把下面空的地方塡好. 塡完的人拿了鉛筆,舉起手來. 舉手就是塡完的記號. 都懂得嗎? 此刻塡! 塡完的舉手!

我的姓名是_____我是(男或女)_____學生.

我今年_____歲,在_____月_____日生的.

我在_____學校_____年級,第_____學期(春或秋)

今天是中華民國_____年_____月_____日.

拿了鉛筆,舉手!

我要知道你們做算學題目,做得怎樣好. 翻開書來,一個一個的做. 要做得正,還要做得快. 看三十分鐘裏能做多少. 倘使要演草,就在右面空白的地方算,不要用別的紙頭. 用頂快的方法做. 不必先立式子.

答數要寫在答字右面的線上. 做好一張,就翻過去做下一張.

大家預備! 翻開書來! 起!

做正的題數_____. 同年程度(B)_____.

總成績(T)_____. 年級程度(C)_____.

努力數(F)_____.

上海商務印書館印行

(1) 25個錢買5隻桃子,一隻桃子幾個錢? 答_____.

(2) 七月31天,八月31天,九月30天. 這三個月共有幾天? 答_____.

(3) 十月31天,十一月30天,十二月31天. 這三個月共有幾天? 答_____.

(4) 爸爸每天喫4個銅元點心. 一星期要喫幾個銅元點心? 答_____.

(5) 爸爸38歲,哥哥17歲. 爸爸比哥哥大幾歲? 答_____.

(6) 正月31天,二月28天,三月31天,這三個月共有幾天? 答_____.

(7) 布機一付値銀57元. 240付値幾元? 答_____.

(8) 木馬兩隻6元,浪船一隻24元,滑橋一個37元,秋千一個34元,蹺蹺板兩個19元. 這許多東西一共要幾元? 答_____.

(9) 高等科有學生278人,國民科有學生189人. 高等科比國民科多幾人? 答_____.

(10) 滑橋一個46元,鐵槓一個24元,千秋一個34元,蹺蹺板一個17元,木馬一隻3元. 這許多東西一共要幾元? 答_____.

(11) 銀一元換錢1510文. 90元換幾文? 答_____.

(12) 有賣油人挑油兩簍共65斤. 賣去19斤. 後來有一匹馬跑過,帶倒一簍,潑去36斤. 此刻他有油幾斤? 答_____.

(13) 有三個小工,第一天拔草得880錢,文第二天拉大車得錢720文,第三天開溝得錢644文. 三天裏每人平均得錢多少? 答_____.

(14) 浪船一隻22元,秋千一個32元,蹺蹺板兩個19元,滑橋一個36元,木馬一隻3元. 這許多東西一共要幾元? 答_____.

翻下面一張做!

共正_____題.

在這裏演算

(15) 一個人平均種田15畝. 86個人共可種田幾畝? 答_____.

(16) 銀元16個共重11兩5錢2分. 一個重多少? 答_____.

(17) 一本書有423張,共有字153946個. 平均一張上有幾個字? 答_____.

(18) 某生買書用去$\$\frac{2}{5}$,買筆用去$\$\frac{3}{10}$,買橡皮練習簿用去$.2. 他共用幾元? 答_____.

(19) 汗衫每打定價$4.8,照碼六折. 實價多少? 答_____.

(20) 我們校裏的學生共有360人. 國民科學生占全數的45%,餘的多是高等生. 高等國民學生各有幾人? 答_____.

(21) 每銀一元可買乾線粉6斤14兩. 2元5角可買多少? 答_____.

(22) 某君有銀150元存在店裏,月息1.5%. 半年後應得本利共多少? 答_____.

(23) 前天廚房裏買魚和肉共15斤. 其中魚約占全數的46%,餘的多是肉. 魚肉各有幾斤? 答_____.

(24) 李君存銀,每1年120日算利一次. 算利5次,須過幾年? 答_____.

(25) 有操場一塊. 長64丈,寬42丈. 地積幾畝? 答_____.

(26) 某生跳高,第一次4呎3吋,第二次4呎9吋,第三次5呎. 他每次平均跳多高? 答_____.

(27) 地形像圖: 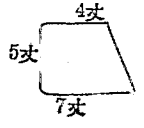

若每分地要種大豆1.5升. 這地要豆幾升? 答_____.

翻下面一張做!

共正_____題.

在這裏演算

(28) 木工場長3.8丈,闊2.6丈. 金工場長4.8丈,闊2.4丈,兩處相差幾畝? 答_____。

(29) 有操場兩處. 一處長21.5丈,闊18.2丈. 又一處長16.8丈,闊10.9丈. 兩處相差幾畝? 答_____

(30) 有長方形田兩塊. 一塊長9.4丈,闊5.7丈. 又一塊長7.5丈,闊4.63丈. 兩田相差幾畝? 答_____

(31) 圓桶的直徑2尺,高3尺,可以放米幾升? 答_____

(32) 地形像圖: 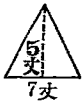

若每分地要種大豆1.54升.這地要豆幾升? 答_____

小學算術應用題測驗

俞子夷

先看這裏說明,不要把書翻開來看. 等我來說明.

先把下面空的地方塡好. 塡完的人拿了鉛筆,舉起手來. 舉手就是塡完的記號. 都懂得嗎? 此刻塡! 塡完的舉手!

我的姓名是_____我是(男或女)_____學生.

我今年_____歲,在_____月_____日生的.

我在_____學校_____年級,第_____學期(春或秋)

今天是中華民國_____年_____月_____日.

拿了鉛筆,舉手!

我要知道你們做算學題目,做得怎樣好. 翻開書來,一個一個的做. 要做得正,還要做得快. 看三十分鐘裏能做多少. 倘使要演草,就在右面空白的地方算,不要用別的紙頭. 用頂快的方法做. 不必先立式子.

答數要寫在答字右面的線上. 做好一張,就翻過去做下一張.

大家預備! 翻開書來! 起!

做正的題數_____. 同年程度(B)_____.

總成績(T)_____. 年級程度(C)_____.

努力數(F)_____.

上海商務印書館印行

(1) 25個錢買5隻桃子,一隻桃子幾個錢? 答_____.

(2) 七月31天,八月31天,九月30天. 這三個月共有幾天?答_____.

(3) 十月31天,十一月30天,十二月31天. 這三個月共有幾天? 答_____.

(4) 爸爸每天喫4個銅元點心. 一星期要喫幾個銅元點心? 答_____.

(5) 爸爸38歲,哥哥17歲. 爸爸比哥哥大幾歲? 答_____.

(6) 正月31天,二月28天,三月31天,這三個月共有幾天? 答_____.

(7) 布機一付値銀57元. 240付値幾元? 答_____.

(8) 木馬兩隻6元,浪船一隻24元,滑橋一個37元,秋千一個34元,蹺蹺板兩個19元. 這許多東西一共要幾元?答_____.

(9) 高等科有學生278人,國民科有學生189人. 高等科比國民科多幾人? 答_____.

(10) 滑橋一個46元,鐵槓一個24元,千秋一個34元,蹺蹺板一個17元,木馬一隻3元. 這許多東西一共要幾元? 答_____.

(11) 銀一元換錢1510文. 90元換幾文? 答_____.

(12) 有賣油人挑油兩簍共65斤. 賣去19斤. 後來有一匹馬跑過,帶倒一簍,潑去36斤. 此刻他有油幾斤? 答_____.

(13) 有三個小工,第一天拔草得880錢,文第二天拉大車得錢720文,第三天開溝得錢644文. 三天裏每人平均得錢多少? 答_____.

(14) 浪船一隻22元,秋千一個32元,蹺蹺板兩個19元,滑橋一個36元,木馬一隻3元. 這許多東西一共要幾元? 答_____.

翻下面一張做!

共正_____題.

在這裏演算

(15) 一個人平均種田15畝. 86個人共可種田幾畝? 答_____.

(16) 銀元16個共重11兩5錢2分. 一個重多少? 答_____.

(17) 一本書有423張,共有字153946個. 平均一張上有幾個字? 答_____.

(18) 某生買書用去$\$\frac{2}{5}$,買筆用去$\$\frac{3}{10}$,買橡皮練習簿用去$.2. 他共用幾元? 答_____.

(19) 汗衫每打定價$4.8,照碼六折. 實價多少? 答_____.

(20) 我們校裏的學生共有360人. 國民科學生占全數的45%,餘的多是高等生. 高等國民學生各有幾人? 答_____.

(21) 每銀一元可買乾線粉6斤14兩. 2元5角可買多少? 答_____.

(22) 某君有銀150元存在店裏,月息1.5%. 半年後應得本利共多少? 答_____.

(23) 前天廚房裏買魚和肉共15斤. 其中魚約占全數的46%,餘的多是肉. 魚肉各有幾斤? 答_____.

(24) 李君存銀,每1年120日算利一次. 算利5次,須過幾年? 答_____.

(25) 有操場一塊. 長64丈,寬42丈. 地積幾畝? 答_____.

(26) 某生跳高,第一次4呎3吋,第二次4呎9吋,第三次5呎. 他每次平均跳多高? 答_____.

(27) 地形像圖: 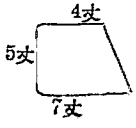

若每分地要種大豆1.5升. 這地要豆幾升? 答_____.

翻下面一張做!

共正_____題.

在這裏演算

(28) 木工場長3.8丈,闊2.6丈. 金工場長4.8丈,闊2.4丈,兩處相差幾畝? 答_____.

(29) 有操場兩處. 一處長21.5丈,闊18.2丈. 又一處長16.8丈,闊10.9丈. 兩處相差幾畝? 答_____.

(30) 有長方形田兩塊. 一塊長9.4丈,闊5.7丈. 又一塊長7.5丈,闊4.63丈. 兩田相差幾畝? 答_____.

(31) 圓桶的直徑2尺,高3尺,可以放米幾升? 答_____.

(32) 地形像圖: 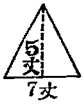

若每分地要種大豆1.54升.這地要豆幾升? 答_____.

共正_____題.

小學算術應用題測驗

俞子夷

先看這裏說明,不要把書翻開來看. 等我來說明.

先把下面空的地方塡好. 塡完的人拿了鉛筆,舉起手來. 舉手就是塡完的記號. 都懂得嗎? 此刻塡! 塡完的舉手!

我的姓名是_____我是(男或女)_____學生.

我今年_____歲,在_____月_____日生的.

我在_____學校_____年級,第_____學期(春或秋)

今天是中華民國_____年_____月_____日.

拿了鉛筆,舉手!

我要知道你們做算學題目,做得怎樣好. 翻開書來,一個一個的做. 要做得正,還要做得快. 看三十分鐘裏能做多少. 倘使要演草,就在右面空白的地方算,不要用別的紙頭. 用頂快的方法做. 不必先立式子. 答數要寫在答字右面的線上. 做好一張,就翻過去做下一張.

大家預備! 翻開書來! 起!

做正的題數_____. 同年程度(B)_____.

總成績(T)_____. 年級程度(C)_____.

努力數(F)_____.

上海商務印書館印行

(1) 25個錢買5隻桃子,一隻桃子幾個錢? 答_____.

(2) 七月31天,八月31天,九月30天. 這三個月共有幾天?答_____.

(3) 十月31天,十一月30天,十二月31天. 這三個月共有幾天? 答_____.

(4) 爸爸每天喫4個銅元點心. 一星期要喫幾個銅元點心? 答_____.

(5) 爸爸38歲,哥哥17歲. 爸爸比哥哥大幾歲? 答_____.

(6) 正月31天,二月28天,三月31天,這三個月共有幾天? 答_____.

(7) 布機一付值銀57元. 240付值幾元? 答_____.

(8) 木馬兩隻6元,浪船一隻24元,滑橋一個37元,秋千一個34元,蹺蹺板兩個19元. 這許多東西一共要幾元?答_____.

(9) 高等科有學生278人,國民科有學生189人. 高等科比國民科多幾人? 答_____.

(10) 滑橋一個46元,鐵槓一個24元,千秋一個34元,蹺蹺板一個17元,木馬一隻3元. 這許多東西一共要幾元? 答_____.

(11) 銀一元換錢1510文. 90元換幾文? 答_____.

(12) 有賣油人挑油兩簍共65斤. 賣去19斤. 後來有一匹馬跑過,帶倒一簍,潑去36斤. 此刻他有油幾斤? 答_____.

(13) 有三個小工,第一天拔草得880錢,文第二天拉大車得錢720文,第三天開溝得錢644文. 三天裏每人平均得錢多少? 答_____.

(14) 浪船一隻22元,秋千一個32元,蹺蹺板兩個19元,滑橋一個36元,木馬一隻3元. 這許多東西一共要幾元? 答_____.

翻下面一張做!

在這裏演算

(15) 一個人平均種田15畝. 86個人共可種田幾畝? 答_____.

(16) 銀元16個共重11兩5錢2分. 一個重多少? 答_____.

(17) 一本書有423張,共有字153946個. 平均一張上有幾個字? 答_____.

(18) 某生買書用去$\$\frac{2}{5}$,買筆用去$\$\frac{3}{10}$,買橡皮練習簿用去$.2. 他共用幾元? 答_____.

(19) 汗衫每打定價$4.8,照碼六折. 實價多少? 答_____.

(20) 我們校裏的學生共有360人. 國民科學生占全數的45%,餘的多是高等生. 高等國民學生各有幾人? 答_____.

(21) 每銀一元可買乾線粉6斤14兩. 2元5角可買多少? 答_____.

(22) 某君有銀150元存在店裏,月息1.5%. 半年後應得本利共多少? 答_____.

(23) 前天廚房裏買魚和肉共15斤. 其中魚約占全數的46%,餘的多是肉. 魚肉各有幾斤? 答_____.

(24) 李君存銀,每1年120日算利一次. 算利5次,須過幾年? 答_____.

(25) 有操場一塊. 長64丈,寬42丈. 地積幾畝? 答_____.

(26) 某生跳高,第一次4呎3吋,第二次4呎9吋,第三次5呎. 他每次平均跳多高? 答_____.

(27) 地形像圖: 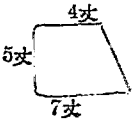

若每分地要種大豆1.5升. 這地要豆幾升? 答_____.

翻下面一張做!

共正_____題.

在這裏演算

第三頁

(28) 木工場長3.8丈,闊2.6丈. 金工場長4.8丈,闊2.4丈,兩處相差幾畝? 答_____.

(29) 有操場兩處. 一處長21.5丈,闊18.2丈. 又一處長16.8丈,闊10.9丈. 兩處相差幾畝? 答_____.

(30) 有長方形田兩塊. 一塊長9.4丈,闊5.7丈. 又一塊長7.5丈,闊4.63丈. 兩田相差幾畝? 答_____.

(31) 圓桶的直徑2尺,高3尺,可以放米幾升? 答_____.

(32) 地形像圖: 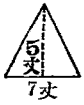

若每分地要種大豆1.54升.這地要豆幾升? 答_____.

小學算術應用題測驗

俞子夷

先看這裏說明,不要把書翻開來看. 等我來說明.

先把下面空的地方塡好. 塡完的人拿了鉛筆,舉起手來. 舉手就是塡完的記號. 都懂得嗎? 此刻塡! 塡完的舉手!

我的姓名是_____我是(男或女)_____學生.

我今年_____歲,在_____月_____日生的.

我在_____學校_____年級,第_____學期(春或秋)

今天是中華民國_____年_____月_____日.

拿了鉛筆,舉手!

我要知道你們做算學題目,做得怎樣好. 翻開書來,一個一個的做. 要做得正,還要做得快. 看三十分鐘裏能做多少. 倘使要演草,就在右面空白的地方算,不要用別的紙頭. 用頂快的方法做. 不必先立式子. 答數要寫在答字右面的線上. 做好一張,就翻過去做下一張.

大家預備! 翻開書來! 起!

做正的題數_____. 同年程度(B)_____.

總成績(T)_____. 年級程度(G)_____.

努力數(F)_____.

上海商務印書館印行

(1) 25個錢買5隻桃子,一隻桃子幾個錢? 答_____.

(2) 七月31天,八月31天,九月30天. 這三個月共有幾天?答_____.

(3) 十月31天,十一月30天,十二月31天. 這三個月共有幾天? 答_____.

(4) 爸爸每天喫4個銅元點心. 一星期要喫幾個銅元點心? 答_____.

(5) 爸爸38歲,哥哥17歲. 爸爸比哥哥大幾歲? 答_____.

(6) 正月31天,二月28天,三月31天,這三個月共有幾天? 答_____.

(7) 布機一付値銀57元. 240付値幾元? 答_____.

(8) 木馬兩隻6元,浪船一隻24元,滑橋一個37元,秋千一個34元,蹺蹺板兩個19元. 這許多東西一共要幾元?答_____.

(9) 高等科有學生278人,國民科有學生189人. 高等科比國民科多幾人? 答_____.

(10) 滑橋一個46元,鐵槓一個24元,千秋一個34元,蹺蹺板一個17元,木馬一隻3元. 這許多東西一共要幾元? 答_____.

(11) 銀一元換錢1510文. 90元換幾文? 答_____.

(12) 有賣油人挑油兩簍共65斤. 賣去19斤. 後來有一匹馬跑過,帶倒一簍,潑去36斤. 此刻他有油幾斤? 答_____.

(13) 有三個小工,第一天拔草得880錢,文第二天拉大車得錢720文,第三天開溝得錢644文. 三天裏每人平均得錢多少? 答_____.

(14) 浪船一隻22元,秋千一個32元,蹺蹺板兩個19元,滑橋一個36元,木馬一隻3元. 這許多東西一共要幾元? 答_____.

翻下面一張做!

在這裏演算

(15) 一個人平均種田15畝. 86個人共可種田幾畝? 答_____.

(16) 銀元16個共重11兩5錢2分. 一個重多少? 答_____.

(17) 一本書有423張,共有字153946個. 平均一張上有幾個字? 答_____.

(18) 某生買書用去$\$\frac{2}{5}$,買筆用去$\$\frac{3}{10}$,買橡皮練習簿用去$.2. 他共用幾元? 答_____.

(19) 汗衫每打定價$4.8,照碼六折. 實價多少? 答_____.

(20) 我們校裏的學生共有360人. 國民科學生占全數的45%,餘的多是高等生. 高等國民學生各有幾人? 答_____.

(21) 每銀一元可買乾線粉6斤14兩. 2元5角可買多少? 答_____.

(22) 某君有銀150元存在店裏,月息1.5%. 半年後應得本利共多少? 答_____.

(23) 前天廚房裏買魚和肉共15斤. 其中魚約占全數的46%,餘的多是肉. 魚肉各有幾斤? 答_____.

(24) 李君存銀,每1年120日算利一次. 算利5次,須過幾年? 答_____.

(25) 有操場一塊. 長64丈,寬42丈. 地積幾畝? 答_____.

(26) 某生跳高,第一次4呎3吋,第二次4呎9吋,第三次5呎. 他每次平均跳多高? 答_____.

(27) 地形像圖: 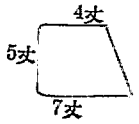

若每分地要種大豆1.5升. 這地要豆幾升? 答_____.

翻下面一張做!

共正_____題.

在這裏演算

(28) 木工場長3.8丈,闊2.6丈. 金工場長4.8丈,闊2.4丈,兩處相差幾畝? 答_____.

(29) 有操場兩處. 一處長21.5丈,闊18.2丈. 又一處長16.8丈,闊10.9丈. 兩處相差幾畝? 答_____.

(30) 有長方形田兩塊. 一塊長9.4丈,闊5.7丈. 又一塊長7.5丈,闊4.63丈. 兩田相差幾畝? 答_____.

(31) 圓桶的直徑2尺,高3尺,可以放米幾升? 答_____.

(32) 地形像圖: 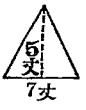

若每分地要種大豆1.54升.這地要豆幾升? 答_____.

共正_____題.

小學算術應用題測驗

俞子夷

先看這裏說明,不要把書翻開來看. 等我來說明.

先把下面空的地方塡好. 塡完的人拿了鉛筆,舉起手來. 舉手就是塡完的記號. 都懂得嗎? 此刻塡! 塡完的舉手!

我的姓名是_____我是(男或女)_____學生.

我今年_____歲,在_____月_____日生的.

我在_____學校_____年級,第_____學期(春或秋)

今天是中華民國_____年_____月_____日.

拿了鉛筆,舉手!

我要知道你們做算學題目,做得怎樣好. 翻開書來,一個一個的做. 要做得正,還要做得快. 看三十分鐘裏能做多少. 倘使要演草,就在右面空白的地方算,不要用別的紙頭. 用頂快的方法做. 不必先立式子. 答數要寫在答字右面的線上. 做好一張,就翻過去做下一張.

大家預備! 翻開書來! 起!

做正的題數_____. 同年程度(B)_____.

總成績(T)_____. 年級程度(C)_____.

努力數(F)_____.

上海商務印書館印行

(1) 25個錢買5隻桃子,一隻桃子幾個錢? 答_____.

(2) 七月31天,八月31天,九月30天. 這三個月共有幾天?答_____.

(3) 十月31天,十一月30天,十二月31天. 這三個月共有幾天? 答_____.

(4) 爸爸每天喫4個銅元點心. 一星期要喫幾個銅元點心? 答_____.

(5) 爸爸38歲,哥哥17歲. 爸爸比哥哥大幾歲? 答_____.

(6) 正月31天,二月28天,三月31天,這三個月共有幾天? 答_____.

(7) 布機一付值銀57元. 240付值幾元? 答_____.

(8) 木馬兩隻6元,浪船一隻24元,滑橋一個37元,秋千一個34元,蹺蹺板兩個19元. 這許多東西一共要幾元?答_____.

(9) 高等科有學生278人,國民科有學生189人. 高等科比國民科多幾人? 答_____.

(10) 滑橋一個46元,鐵槓一個24元,千秋一個34元,蹺蹺板一個17元,木馬一隻3元. 這許多東西一共要幾元? 答_____.

(11) 銀一元換錢1510文. 90元換幾文? 答_____.

(12) 有賣油人挑油兩簍共65斤. 賣去19斤. 後來有一匹馬跑過,帶倒一簍,潑去36斤. 此刻他有油幾斤? 答_____.

(13) 有三個小工,第一天拔草得880錢,文第二天拉大車得錢720文,第三天開溝得錢644文. 三天裏每人平均得錢多少? 答_____.

(14) 浪船一隻22元,秋千一個32元,蹺蹺板兩個19元,滑橋一個36元,木馬一隻3元. 這許多東西一共要幾元? 答_____.

翻下面一張做!

共正_____題.

在這裏演算

(15) 一個人平均種田15畝. 86個人共可種田幾畝? 答_____.

(16) 銀元16個共重11兩5錢2分. 一個重多少? 答_____.

(17) 一本書有423張,共有字153946個. 平均一張上有幾個字? 答_____.

(18) 某生買書用去$\$\frac{2}{5}$,買筆用去$\$\frac{3}{10}$,買橡皮練習簿用去$.2. 他共用幾元? 答_____.

(19) 汗衫每打定價$4.8,照碼六折. 實價多少? 答_____.

(20) 我們校裏的學生共有360人. 國民科學生占全數的45%,餘的多是高等生. 高等國民學生各有幾人? 答_____.

(21) 每銀一元可買乾線粉6斤14兩. 2元5角可買多少? 答_____.

(22) 某君有銀150元存在店裏,月息1.5%. 半年後應得本利共多少? 答_____.

(23) 前天廚房裏買魚和肉共15斤. 其中魚約占全數的46%,餘的多是肉. 魚肉各有幾斤? 答_____.

(24) 李君存銀,每1年120日算利一次. 算利5次,須過幾年? 答_____.

(25) 有操場一塊. 長64丈,寬42丈. 地積幾畝? 答_____.

(26) 某生跳高,第一次4呎3吋,第二次4呎9吋,第三次5呎. 他每次平均跳多高? 答_____.

(27) 地形像圖: 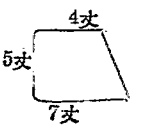

若每分地要種大豆1.5升. 這地要豆幾升? 答_____.

翻下面一張做!

共正_____題.

在這裏演算

(28) 木工場長3.8丈,闊2.6丈. 金工場長4.8丈,闊2.4丈,兩處相差幾畝? 答_____。

(29) 有操場兩處. 一處長21.5丈,闊18.2丈. 又一處長16.8丈,闊10.9丈. 兩處相差幾畝? 答_____。

(30) 有長方形田兩塊. 一塊長9.4丈,闊5.7丈. 又一塊長7.5丈,闊4.63丈. 兩田相差幾畝? 答_____。

(31) 圓桶的直徑2尺,高3尺,可以放米幾升? 答_____。

(32) 地形像圖: 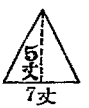

若每分地要種大豆1.54升.這地要豆幾升? 答_____。

小學算術應用題測驗

俞子夷

先看這裏說明,不要把書翻開來看. 等我來說明.

先把下面空的地方塡好. 塡完的人拿了鉛筆,舉起手來. 舉手就是塡完的記號. 都懂得嗎? 此刻塡! 塡完的舉手!

我的姓名是_____我是(男或女)_____學生.

我今年_____歲,在_____月_____日生的.

我在_____學校_____年級,第_____學期(春或秋)

今天是中華民國_____年_____月_____日.

拿了鉛筆,舉手!

我要知道你們做算學題目,做得怎樣好. 翻開書來,一個一個的做. 要做得正,還要做得快. 看三十分鐘裏能做多少. 倘使要演草,就在右面空白的地方算,不要用別的紙頭. 用頂快的方法做. 不必先立式子. 答數要寫在答字右面的線上. 做好一張,就翻過去做下一張.

大家預備! 翻開書來! 起!

做正的題數_____. 同年程度(B)_____.

總成績(T)_____. 年級程度(C)_____.

努力數(F)_____.

上海商務印書館印行

(1) 25個錢買5隻桃子,一隻桃子幾個錢? 答_____.

(2) 七月31天,八月31天,九月30天. 這三個月共有幾天?答_____.

(3) 十月31天,十一月30天,十二月31天. 這三個月共有幾天? 答_____.

(4) 爸爸每天喫4個銅元點心. 一星期要喫幾個銅元點心? 答_____.

(5) 爸爸38歲,哥哥17歲. 爸爸比哥哥大幾歲? 答_____.

(6) 正月31天,二月28天,三月31天,這三個月共有幾天? 答_____.

(7) 布機一付值銀57元. 240付值幾元? 答_____.

(8) 木馬兩隻6元,浪船一隻24元,滑橋一個37元,秋千一個34元,蹺蹺板兩個19元. 這許多東西一共要幾元?答_____.

(9) 高等科有學生278人,國民科有學生189人. 高等科比國民科多幾人? 答_____.

(10) 滑橋一個46元,鐵槓一個24元,千秋一個34元,蹺蹺板一個17元,木馬一隻3元. 這許多東西一共要幾元? 答_____.

(11) 銀一元換錢1510文. 90元換幾文? 答_____.

(12) 有賣油人挑油兩簍共65斤. 賣去19斤. 後來有一匹馬跑過,帶倒一簍,潑去36斤. 此刻他有油幾斤? 答_____.

(13) 有三個小工,第一天拔草得880錢,文第二天拉大車得錢720文,第三天開溝得錢644文. 三天裏每人平均得錢多少? 答_____.

(14) 浪船一隻22元,秋千一個32元,蹺蹺板兩個19元,滑橋一個36元,木馬一隻3元. 這許多東西一共要幾元? 答_____.

翻下面一張做!

在這裏演算

(15) 一個人平均種田15畝. 86個人共可種田幾畝? 答_____.

(16) 銀元16個共重11兩5錢2分. 一個重多少? 答_____.

(17) 一本書有423張,共有字153946個. 平均一張上有幾個字? 答_____.

(18) 某生買書用去$\$\frac{2}{5}$,買筆用去$\$\frac{3}{10}$,買橡皮練習簿用去$.2. 他共用幾元? 答_____.

(19) 汗衫每打定價$4.8,照碼六折. 實價多少? 答_____.

(20) 我們校裏的學生共有360人. 國民科學生占全數的45%,餘的多是高等生. 高等國民學生各有幾人? 答_____.

(21) 每銀一元可買乾線粉6斤14兩. 2元5角可買多少? 答_____.

(22) 某君有銀150元存在店裏,月息1.5%. 半年後應得本利共多少? 答_____.

(23) 前天廚房裏買魚和肉共15斤. 其中魚約占全數的46%,餘的多是肉. 魚肉各有幾斤? 答_____.

(24) 李君存銀,每1年120日算利一次. 算利5次,須過幾年? 答_____.

(25) 有操場一塊. 長64丈,寬42丈. 地積幾畝? 答_____.

(26) 某生跳高,第一次4呎3吋,第二次4呎9吋,第三次5呎. 他每次平均跳多高? 答_____.

(27)

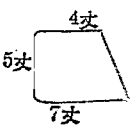

地形像圖:

若每分地要種大豆1.5升. 這地要豆幾升? 答_____.

翻下面一張做!

共正_____題.

在這裏演算

(28) 木工場長3.8丈,闊2.6丈. 金工場長4.8丈,闊2.4丈,兩處相差幾畝? 答_____.

(29) 有操場兩處. 一處長21.5丈,闊18.2丈. 又一處長16.8丈,闊10.9丈. 兩處相差幾畝? 答_____.

(30) 有長方形田兩塊. 一塊長9.4丈,闊5.7丈. 又一塊長7.5丈,闊4.63丈. 兩田相差幾畝? 答_____.

(31) 圓桶的直徑2尺,高3尺,可以放米幾升? 答_____.

(32) 地形像圖: 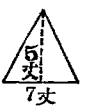

若每分地要種大豆1.54升.這地要豆幾升? 答_____.

小學算術應用題測驗

俞子夷

先看這裏說明,不要把書翻開來看. 等我來說明.

先把下面空的地方塡好. 塡完的人拿了鉛筆,舉起手來. 舉手就是塡完的記號. 都懂得嗎? 此刻塡! 塡完的舉手!

我的姓名是_____我是(男或女)_____學生.
我今年_____歲,在_____月_____日生的.
我在_____學校_____年級,第_____學期(春或秋)
今天是中華民國_____年_____月_____日.

拿了鉛筆,舉手!

我要知道你們做算學題目,做得怎樣好. 翻開書來,一個一個的做. 要做得正,還要做得快. 看三十分鐘裏能做多少. 倘使要演草,就在右面空白的地方算,不要用別的紙頭. 用頂快的方法做. 不必先立式子. 答數要寫在答字右面的線上. 做好一張,就翻過去做下一張.

大家預備! 翻開書來! 起!

做正的題數_____. 同年程度(B)_____.
總成績(T)_____. 年級程度(C)_____.
努力數(F)_____.

上海商務印書館印行

(1) 25個錢買5隻桃子,一隻桃子幾個錢? 答_____.

(2) 七月31天,八月31天,九月30天. 這三個月共有幾天?答_____.

(3) 十月31天,十一月30天,十二月31天. 這三個月共有幾天? 答_____.

(4) 爸爸每天喫4個銅元點心. 一星期要喫幾個銅元點心? 答_____.

(5) 爸爸38歲,哥哥17歲. 爸爸比哥哥大幾歲? 答_____.

(6) 正月31天,二月28天,三月31天,這三個月共有幾天? 答_____.

(7) 布機一付值銀57元. 240付值幾元? 答_____.

(8) 木馬兩隻6元,浪船一隻24元,滑橋一個37元,秋千一個34元,蹺蹺板兩個19元. 這許多東西一共要幾元?答_____.

(9) 高等科有學生278人,國民科有學生189人. 高等科比國民科多幾人? 答_____.

(10) 滑橋一個46元,鐵槓一個24元,千秋一個34元,蹺蹺板一個17元,木馬一隻3元. 這許多東西一共要幾元? 答_____.

(11) 銀一元換錢1510文. 90元換幾文? 答_____.

(12) 有賣油人挑油兩簍共65斤. 賣去19斤. 後來有一匹馬跑過,帶倒一簍,潑去36斤. 此刻他有油幾斤? 答_____.

(13) 有三個小工,第一天拔草得880錢,文第二天拉大車得錢720文,第三天開溝得錢644文. 三天裏每人平均得錢多少? 答_____.

(14) 浪船一隻22元,秋千一個32元,蹺蹺板兩個19元,滑橋一個36元,木馬一隻3元. 這許多東西一共要幾元? 答_____.

翻下面一張做!

在這裏演算

(15) 一個人平均種田15畝. 86個人共可種田幾畝? 答_____.

(16) 銀元16個共重11兩5錢2分. 一個重多少? 答_____.

(17) 一本書有423張,共有字153946個. 平均一張上有幾個字? 答_____.

(18) 某生買書用去$\$\frac{2}{5}$,買筆用去$\$\frac{3}{10}$,買橡皮練習簿用去$.2. 他共用幾元? 答_____.

(19) 汗衫每打定價$4.8,照碼六折. 實價多少? 答_____.

(20) 我們校裏的學生共有360人. 國民科學生占全數的45%,餘的多是高等生. 高等國民學生各有幾人? 答_____.

(21) 每銀一元可買乾線粉6斤14兩. 2元5角可買多少? 答_____.

(22) 某君有銀150元存在店裏,月息1.5%. 半年後應得本利共多少? 答_____.

(23) 前天廚房裏買魚和肉共15斤. 其中魚約占全數的46%,餘的多是肉. 魚肉各有幾斤? 答_____.

(24) 李君存銀,每1年120日算利一次. 算利5次,須過幾年? 答_____.

(25) 有操場一塊. 長64丈,寬42丈. 地積幾畝? 答_____.

(26) 某生跳高,第一次4呎3吋,第二次4呎9吋,第三次5呎. 他每次平均跳多高? 答_____.

(27)

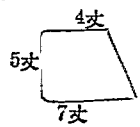

地形像圖:

若每分地要種大豆1.5升. 這地要豆幾升? 答_____.

翻下面一張做!

共正_____題.

在這裏演算

(28) 木工場長3.8丈,闊2.6丈. 金工場長4.8丈,闊2.4丈,兩處相差幾畝? 答_____.

(29) 有操場兩處. 一處長21.5丈,闊18.2丈. 又一處長16.8丈,闊10.9丈. 兩處相差幾畝? 答_____.

(30) 有長方形田兩塊. 一塊長9.4丈,闊5.7丈. 又一塊長7.5丈,闊4.63丈. 兩田相差幾畝? 答_____.

(31) 圓桶的直徑2尺,高3尺,可以放米幾升? 答_____.

(32) 地形像圖: 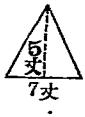

若每分地要種大豆1.54升.這地要豆幾升? 答_____.

共正_____題.

小學算術應用題測驗

俞子夷

先看這裏說明,不要把書翻開來看. 等我來說明.

先把下面空的地方塡好. 塡完的人拿了鉛筆,舉起手來. 舉手就是塡完的記號. 都懂得嗎? 此刻塡! 塡完的舉手!

我的姓名是_____我是(男或女)_____學生.

我今年_____歲,在_____月_____日生的.

我在_____學校_____年級,第_____學期(春或秋)

今天是中華民國_____年_____月_____日.

拿了鉛筆,舉手!

我要知道你們做算學題目,做得怎樣好. 翻開書來,一個一個的做. 要做得正,還要做得快. 看三十分鐘裏能做多少. 倘使要演草,就在右面空白的地方算,不要用別的紙頭. 用頂快的方法做. 不必先立式子.

答數要寫在答字右面的線上. 做好一張,就翻過去做下一張.

大家預備! 翻開書來! 起!

做正的題數_____. 同年程度(B)_____.

總成績(T)_____. 年級程度(C)_____.

努力數(F)_____.

上海商務印書館印行

(1) 25個錢買5隻桃子,一隻桃子幾個錢? 答_____.

(2) 七月31天,八月31天,九月30天. 這三個月共有幾天?答_____.

(3) 十月31天,十一月30天,十二月31天. 這三個月共有幾天? 答_____.

(4) 爸爸每天喫4個銅元點心. 一星期要喫幾個銅元點心? 答_____.

(5) 爸爸38歲,哥哥17歲. 爸爸比哥哥大幾歲? 答_____.

(6) 正月31天,二月28天,三月31天,這三個月共有幾天? 答_____.

(7) 布機一付值銀57元. 240付值幾元? 答_____.

(8) 木馬兩隻6元,浪船一隻24元,滑橋一個37元,秋千一個34元,蹺蹺板兩個19元. 這許多東西一共要幾元?答_____.

(9) 高等科有學生278人,國民科有學生189人. 高等科比國民科多幾人? 答_____.

(10) 滑橋一個46元,鐵槓一個24元,千秋一個34元,蹺蹺板一個17元,木馬一隻3元. 這許多東西一共要幾元? 答_____.

(11) 銀一元換錢1510文. 90元換幾文? 答_____.

(12) 有賣油人挑油兩簍共65斤. 賣去19斤. 後來有一匹馬跑過,帶倒一簍,潑去36斤. 此刻他有油幾斤? 答_____.

(13) 有三個小工,第一天拔草得880錢,文第二天拉大車得錢720文,第三天開溝得錢644文. 三天裏每人平均得錢多少? 答_____.

(14) 浪船一隻22元,秋千一個32元,蹺蹺板兩個19元,滑橋一個36元,木馬一隻3元. 這許多東西一共要幾元? 答_____.

翻下面一張做!

在這裏演算

(15) 一個人平均種田15畝. 86個人共可種田幾畝? 答_____.

(16) 銀元16個共重11兩5錢2分. 一個重多少? 答_____.

(17) 一本書有423張,共有字153946個. 平均一張上有幾個字? 答_____.

(18) 某生買書用去$\$\frac{2}{5}$,買筆用去$\$\frac{3}{10}$,買橡皮練習簿用去$.2. 他共用幾元? 答_____.

(19) 汗衫每打定價$4.8,照碼六折. 實價多少? 答_____.

(20) 我們校裏的學生共有360人. 國民科學生占全數的45%,餘的多是高等生. 高等國民學生各有幾人? 答_____.

(21) 每銀一元可買乾線粉6斤14兩. 2元5角可買多少? 答_____.

(22) 某君有銀150元存在店裏,月息1.5%. 半年後應得本利共多少? 答_____.

(23) 前天廚房裏買魚和肉共15斤. 其中魚約占全數的46%,餘的多是肉. 魚肉各有幾斤? 答_____.

(24) 李君存銀,每1年120日算利一次. 算利5次,須過幾年? 答_____.

(25) 有操場一塊. 長64丈,寬42丈. 地積幾畝? 答_____.

(26) 某生跳高,第一次4呎3吋,第二次4呎9吋,第三次5呎. 他每次平均跳多高? 答_____.

(27) 地形像圖: 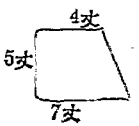

若每分地要種大豆1.5升. 這地要豆幾升? 答_____.

翻下面一張做!

在這裏演算

(28) 木工場長3.8丈，闊2.6丈． 金工場長4.8丈，闊2.4丈，兩處相差幾畝？ 答＿＿＿＿＿。

(29) 有操場兩處． 一處長21.5丈，闊18.2丈． 又一處長16.8丈，闊10.9丈． 兩處相差幾畝？ 答＿＿＿＿＿。

(30) 有長方形田兩塊． 一塊長9.4丈，闊5.7丈． 又一塊長7.5丈，闊4.63丈． 兩田相差幾畝？ 答＿＿＿＿＿。

(31) 圓桶的直徑2尺，高3尺，可以放米幾升？ 答＿＿＿＿＿。

(32)

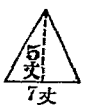

地形像圖：

若每分地要種大豆1.54升．這地要豆幾升？ 答＿＿＿＿＿。

共正＿＿＿題。

小學算術應用題測驗

俞子夷

先看這裏說明,不要把書翻開來看. 等我來說明.

先把下面空的地方塡好. 塡完的人拿了鉛筆,舉起手來. 舉手就是塡完的記號. 都懂得嗎? 此刻塡! 塡完的舉手!

我的姓名是_____我是(男或女)_____學生.

我今年_____歲,在_____月_____日生的.

我在_____學校_____年級,第_____學期(春或秋)

今天是中華民國_____年_____月_____日.

拿了鉛筆,舉手!

我要知道你們做算學題目,做得怎樣好. 翻開書來,一個一個的做. 要做得正,還要做得快. 看三十分鐘裏能做多少. 倘使要演草,就在右面空白的地方算,不要用別的紙頭. 用頂快的方法做. 不必先立式子.

答數要寫在答字右面的線上. 做好一張,就翻過去做下一張.

大家預備! 翻開書來! 起!

做正的題數_____. 同年程度(B)_____.

總成績(T)_____. 年級程度(C)_____.

努力數(F)_____.

上海商務印書館印行

(1) 25個錢買5隻桃子,一隻桃子幾個錢? 答_____.

(2) 七月31天,八月31天,九月30天. 這三個月共有幾天?答_____.

(3) 十月31天,十一月30天,十二月31天. 這三個月共有幾天? 答_____.

(4) 爸爸每天喫4個銅元點心. 一星期要喫幾個銅元點心? 答_____.

(5) 爸爸38歲,哥哥17歲. 爸爸比哥哥大幾歲? 答_____.

(6) 正月31天,二月28天,三月31天,這三個月共有幾天? 答_____.

(7) 布機一付値銀57元. 240付値幾元? 答_____.

(8) 木馬兩隻6元,浪船一隻24元,滑橋一個37元,秋千一個34元,蹺蹺板兩個19元. 這許多東西一共要幾元?答_____.

(9) 高等科有學生278人,國民科有學生189人. 高等科比國民科多幾人? 答_____.

(10) 滑橋一個46元,鐵槓一個24元,千秋一個34元,蹺蹺板一個17元,木馬一隻3元. 這許多東西一共要幾元? 答_____.

(11) 銀一元換錢1510文. 90元換幾文? 答_____.

(12) 有賣油人挑油兩簍共65斤. 賣去19斤. 後來有一匹馬跑過,帶倒一簍,潑去36斤. 此刻他有油幾斤? 答_____.

(13) 有三個小工,第一天拔草得880錢,文第二天拉大車得錢720文,第三天開溝得錢644文. 三天裏每人平均得錢多少? 答_____.

(14) 浪船一隻22元,秋千一個32元,蹺蹺板兩個19元,滑橋一個36元,木馬一隻3元. 這許多東西一共要幾元? 答_____.

翻下面一張做!

在這裏演算

(15) 一個人平均種田15畝. 86個人共可種田幾畝? 答_____.

(16) 銀元16個共重11兩5錢2分. 一個重多少? 答_____.

(17) 一本書有423張,共有字153946個. 平均一張上有幾個字? 答_____.

(18) 某生買書用去$\$\frac{2}{5}$,買筆用去$\$\frac{3}{10}$,買橡皮練習簿用去$.2. 他共用幾元? 答_____.

(19) 汗衫每打定價$4.8,照碼六折. 實價多少? 答_____.

(20) 我們校裏的學生共有360人. 國民科學生占全數的45%,餘的多是高等生. 高等國民學生各有幾人? 答_____.

(21) 每銀一元可買乾線粉6斤14兩. 2元5角可買多少? 答_____.

(22) 某君有銀150元存在店裏,月息1.5%. 半年後應得本利共多少? 答_____.

(23) 前天廚房裏買魚和肉共15斤. 其中魚約占全數的46%,餘的多是肉. 魚肉各有幾斤? 答_____.

(24) 李君存銀,每1年120日算利一次. 算利5次,須過幾年? 答_____.

(25) 有操場一塊. 長64丈,寬42丈. 地積幾畝? 答_____.

(26) 某生跳高,第一次4呎3吋,第二次4呎9吋,第三次5呎. 他每次平均跳多高? 答_____.

(27)

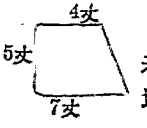

地形像圖:

若每分地要種大豆1.5升. 這地要豆幾升? 答_____.

翻下面一張做!

·在這裏演算

(28) 木工場長3.8丈,闊2.6丈. 金工場長4.8丈,闊2.4丈,兩處相差幾畝? 答_____.

(29) 有操場兩處. 一處長21.5丈,闊18.2丈. 又一處長16.8丈,闊10.9丈. 兩處相差幾畝? 答_____.

(30) 有長方形田兩塊. 一塊長9.4丈,闊5.7丈. 又一塊長7.5丈,闊4.63丈. 兩田相差幾畝? 答_____.

(31) 圓桶的直徑2尺,高3尺,可以放米幾升? 答_____.

(32) 地形像圖: 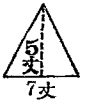

若每分地要種大豆1.54升.這地要豆幾升? 答_____.

共正_____題.

小學算術應用題測驗

俞子夷

先看這裏說明,不要把書翻開來看. 等我來說明.

先把下面空的地方塡好. 塡完的人拿了鉛筆,舉起手來. 舉手就是塡完的記號. 都懂得嗎? 此刻塡! 塡完的舉手!

我的姓名是_____我是(男或女)_____學生.

我今年_____歲,在_____月_____日生的.

我在_____學校_____年級,第_____學期(春或秋)

今天是中華民國_____年_____月_____日.

拿了鉛筆,舉手!

我要知道你們做算學題目,做得怎樣好. 翻開書來,一個一個的做. 要做得正,還要做得快. 看三十分鐘裏能做多少. 倘使要演草,就在右面空白的地方算,不要用別的紙頭. 用頂快的方法做. 不必先立式子. 答數要寫在答字右面的線上. 做好一張,就翻過去做下一張.

大家預備! 翻開書來! 起!

做正的題數_____. 同年程度(B)_____.

總成績(T)_____. 年級程度(C)_____.

努力數(F)_____.

上海商務印書館印行

(1) 25個錢買5隻桃子,一隻桃子幾個錢? 答_____。

(2) 七月31天,八月31天,九月30天. 這三個月共有幾天?答_____。

(3) 十月31天,十一月30天,十二月31天. 這三個月共有幾天? 答_____。

(4) 爸爸每天喫4個銅元點心. 一星期要喫幾個銅元點心? 答_____。

(5) 爸爸38歲,哥哥17歲. 爸爸比哥哥大幾歲? 答_____。

(6) 正月31天,二月28天,三月31天,這三個月共有幾天? 答_____。

(7) 布機一付值銀57元. 240付值幾元? 答_____。

(8) 木馬兩隻6元,浪船一隻24元,滑橋一個37元,秋千一個34元,蹺蹺板兩個19元. 這許多東西一共要幾元?答_____。

(9) 高等科有學生278人,國民科有學生189人. 高等科比國民科多幾人? 答_____。

(10) 滑橋一個46元,鐵槓一個24元,千秋一個34元,蹺蹺板一個17元,木馬一隻3元. 這許多東西一共要幾元? 答_____。

(11) 銀一元換錢1510文. 90元換幾文? 答_____。

(12) 有賣油人挑油兩簍共65斤. 賣去19斤. 後來有一匹馬跑過,帶倒一簍,潑去36斤. 此刻他有油幾斤? 答_____。

(13) 有三個小工,第一天拔草得880錢,文第二天拉大車得錢720文,第三天開溝得錢644文. 三天裏每人平均得錢多少? 答_____。

(14) 浪船一隻22元,秋千一個32元,蹺蹺板兩個19元,滑橋一個36元,木馬一隻3元. 這許多東西一共要幾元? 答_____。

翻下面一張做!

在這裏演算

(15) 一個人平均種田15畝. 86個人共可種田幾畝? 答_____.

(16) 銀元16個共重11兩5錢2分. 一個重多少? 答_____.

(17) 一本書有423張,共有字153946個. 平均一張上有幾個字? 答_____.

(18) 某生買書用去$\$\frac{2}{5}$,買筆用去$\$\frac{3}{10}$,買橡皮練習簿用去$.2. 他共用幾元? 答_____.

(19) 汗衫每打定價$4.8,照碼六折. 實價多少? 答_____.

(20) 我們校裏的學生共有360人. 國民科學生占全數的45%,餘的多是高等生. 高等國民學生各有幾人? 答_____.

(21) 每銀一元可買乾線粉6斤14兩. 2元5角可買多少? 答_____.

(22) 某君有銀150元存在店裏,月息1.5%. 半年後應得本利共多少? 答_____.

(23) 前天廚房裏買魚和肉共15斤. 其中魚約占全數的46%,餘的多是肉. 魚肉各有幾斤? 答_____.

(24) 李君存銀,每1年120日算利一次. 算利5次,須過幾年? 答_____.

(25) 有操場一塊. 長64丈,寬42丈. 地積幾畝? 答_____.

(26) 某生跳高,第一次4呎3吋,第二次4呎9吋,第三次5呎. 他每次平均跳多高? 答_____.

(27) 地形像圖: 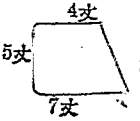

若每分地要種大豆1.5升. 這地要豆幾升? 答_____.

翻下面一張做!

共正_____題.

在這裏演算

(28) 木工場長3.8丈,闊2.6丈. 金工場長4.8丈,闊2.4丈,兩處相差幾畝? 答_____.

(29) 有操場兩處. 一處長21.5丈,闊18.2丈. 又一處長16.8丈,闊10.9丈. 兩處相差幾畝? 答_____.

(30) 有長方形田兩塊. 一塊長9.4丈,闊5.7丈. 又一塊長7.5丈,闊4.63丈. 兩田相差幾畝? 答_____.

(31) 圓桶的直徑2尺,高3尺,可以放米幾升? 答_____.

(32) 地形像圖: 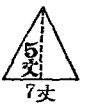

若每分地要種大豆1.54升.這地要豆幾升? 答_____.

共正_____題.

小學算術應用題測驗

俞子夷

先看這裏說明,不要把書翻開來看. 等我來說明.

先把下面空的地方塡好. 塡完的人拿了鉛筆,舉起手來. 舉手就是塡完的記號. 都懂得嗎? 此刻塡! 塡完的舉手!

我的姓名是_____我是(男或女)_____學生.

我今年_____歲,在_____月_____日生的.

我在_____學校_____年級,第_____學期(春或秋)

今天是中華民國_____年_____月_____日.

拿了鉛筆,舉手!

我要知道你們做算學題目,做得怎樣好. 翻開書來,一個一個的做. 要做得正,還要做得快. 看三十分鐘裏能做多少. 倘使要演草,就在右面空白的地方算,不要用別的紙頭. 用頂快的方法做. 不必先立式子. 答數要寫在答字右面的線上. 做好一張,就翻過去做下一張.

大家預備! 翻開書來! 起!

做正的題數_____. 同年程度(B)_____.

總成績(T)_____. 年級程度(C)_____.

努力數(F)_____.

上海商務印書館印行

(1) 25個錢買5隻桃子,一隻桃子幾個錢? 答_____.

(2) 七月31天,八月31天,九月30天. 這三個月共有幾天?答_____.

(3) 十月31天,十一月30天,十二月31天. 這三個月共有幾天? 答_____.

(4) 爸爸每天喫4個銅元點心. 一星期要喫幾個銅元點心? 答_____.

(5) 爸爸38歲,哥哥17歲. 爸爸比哥哥大幾歲? 答_____.

(6) 正月31天,二月28天,三月31天,這三個月共有幾天? 答_____.

(7) 布機一付值銀57元. 240付值幾元? 答_____.

(8) 木馬兩隻6元,浪船一隻24元,滑橋一個37元,秋千一個34元,蹺蹺板兩個19元. 這許多東西一共要幾元?答_____.

(9) 高等科有學生278人,國民科有學生189人. 高等科比國民科多幾人? 答_____.

(10) 滑橋一個46元,鐵槓一個24元,千秋一個34元,蹺蹺板一個17元,木馬一隻3元. 這許多東西一共要幾元? 答_____.

(11) 銀一元換錢1510文. 90元換幾文? 答_____.

(12) 有賣油人挑油兩簍共65斤. 賣去19斤. 後來有一匹馬跑過,帶倒一簍,潑去36斤. 此刻他有油幾斤? 答_____.

(13) 有三個小工,第一天拔草得880錢,文第二天拉大車得錢720文,第三天開溝得錢644文. 三天裏每人平均得錢多少? 答_____.

(14) 浪船一隻22元,秋千一個32元,蹺蹺板兩個19元,滑橋一個36元,木馬一隻3元. 這許多東西一共要幾元? 答_____.

翻下面一張做!

在這裏演算

(15) 一個人平均種田15畝. 86個人共可種田幾畝? 答_____.

(16) 銀元16個共重11兩5錢2分. 一個重多少? 答_____.

(17) 一本書有423張,共有字153946個. 平均一張上有幾個字? 答_____.

(18) 某生買書用去$\$\frac{2}{5}$,買筆用去$\$\frac{3}{10}$,買橡皮練習簿用去$.2. 他共用幾元? 答_____.

(19) 汗衫每打定價$4.8,照碼六折. 實價多少? 答_____.

(20) 我們校裏的學生共有360人. 國民科學生占全數的45%,餘的多是高等生. 高等國民學生各有幾人? 答_____.

(21) 每銀一元可買乾線粉6斤14兩. 2元5角可買多少? 答_____.

(22) 某君有銀150元存在店裏,月息1.5%. 半年後應得本利共多少? 答_____.

(23) 前天廚房裏買魚和肉共15斤. 其中魚約占全數的46%,餘的多是肉. 魚肉各有幾斤? 答_____.

(24) 李君存銀,每1年120日算利一次. 算利5次,須過幾年? 答_____.

(25) 有操場一塊. 長64丈,寬42丈. 地積幾畝? 答_____.

(26) 某生跳高,第一次4呎3吋,第二次4呎9吋,第三次5呎. 他每次平均跳多高? 答_____.

(27) 地形像圖: 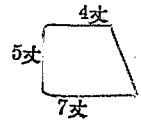

若每分地要種大豆1.5升. 這地要豆幾升? 答_____.

翻下面一張做!

共正_____題.

(28) 木工場長3.8丈,闊2.6丈. 金工場長4.8丈,闊2.4丈,兩處相差幾畝? 答_____.

(29) 有操場兩處. 一處長21.5丈,闊18.2丈. 又一處長16.8丈,闊10.9丈. 兩處相差幾畝? 答_____.

(30) 有長方形田兩塊. 一塊長9.4丈,闊5.7丈. 又一塊長7.5丈,闊4.63丈. 兩田相差幾畝? 答_____.

(31) 圓桶的直徑2尺,高3尺,可以放米幾升? 答_____.

(32) 地形像圖: 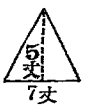

若每分地要種大豆1.54升.這地要豆幾升? 答_____.